★ しるしをかく れんしゅうを しましょう。

記号の練習

（1）

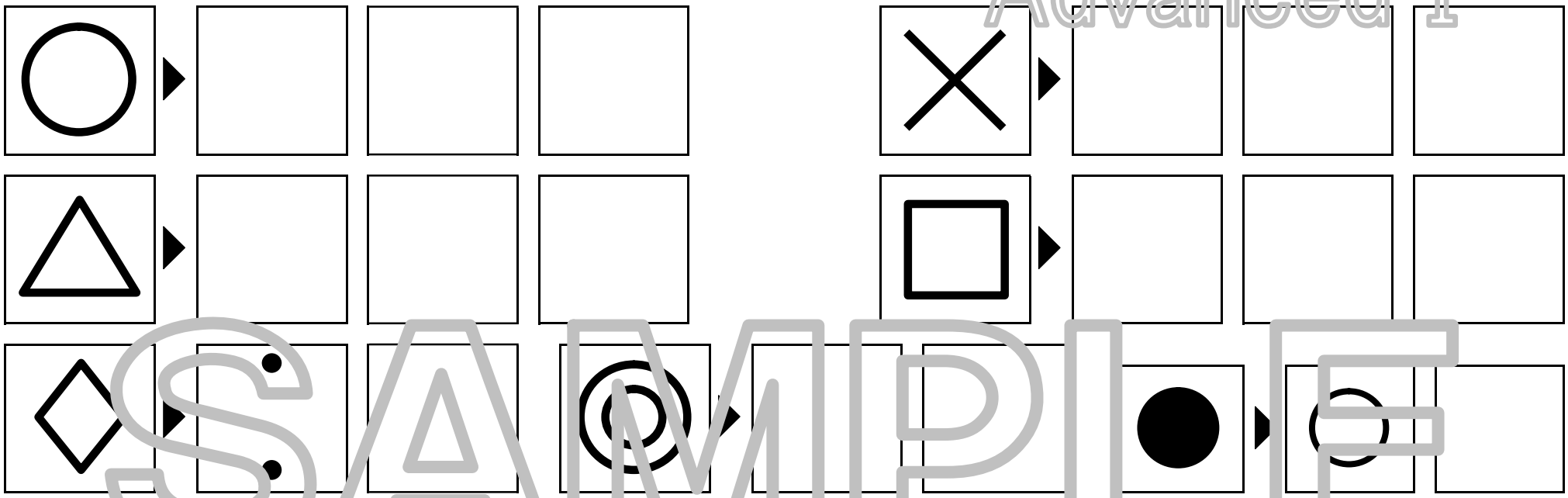

しるしを きれいに かきましょう。

（2）

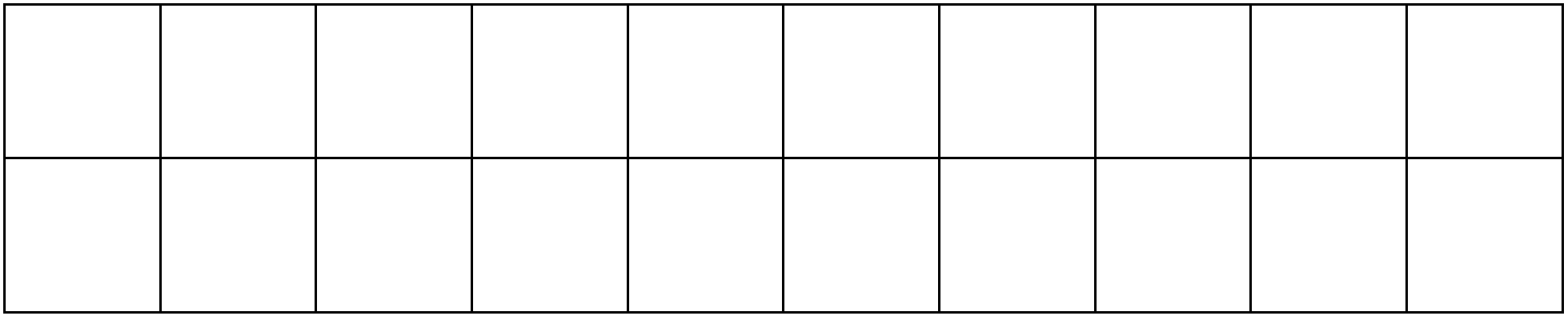

できるだけ はやく、ますのなかに しるしをかいていきましょう。

（　　秒）

Advanced I
SAMPLE

Copyright(C) *i-wish academy* Inc. All rights reserved.

1

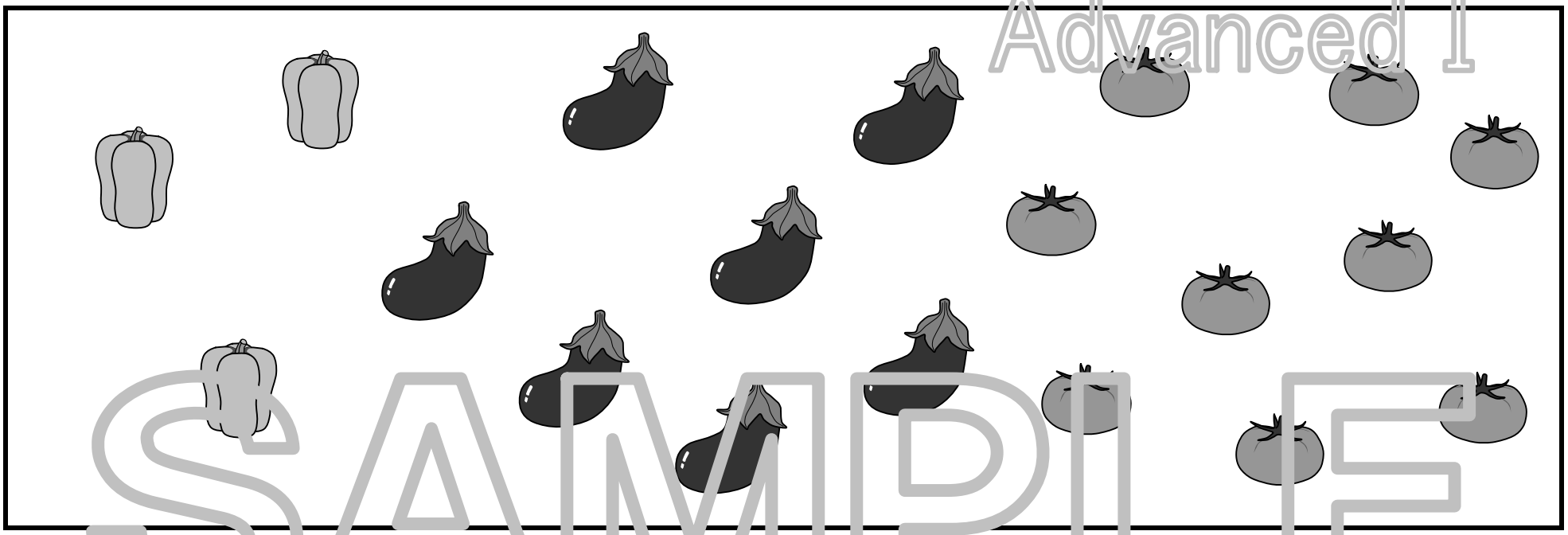

おおきな しかくのなかの えをみて、もんだいに こたえましょう。

数

Advanced I

SAMPLE

やさいの かずを かぞえて、その ぶんだけ、それぞれ えの よこに ○ を かきましょう。

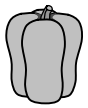	
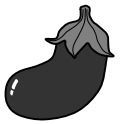	
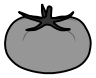	

ぴーまんと なすを あわせると いくつですか。その かずの ぶんだけ ○をかきましょう。

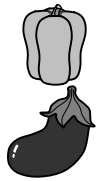	

とまとは なすより いくつ おおいですか。おおいぶんだけ ○をかきましょう。

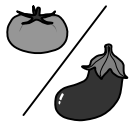	

Copyright(C) *i-wish academy* Inc. All rights reserved.

2

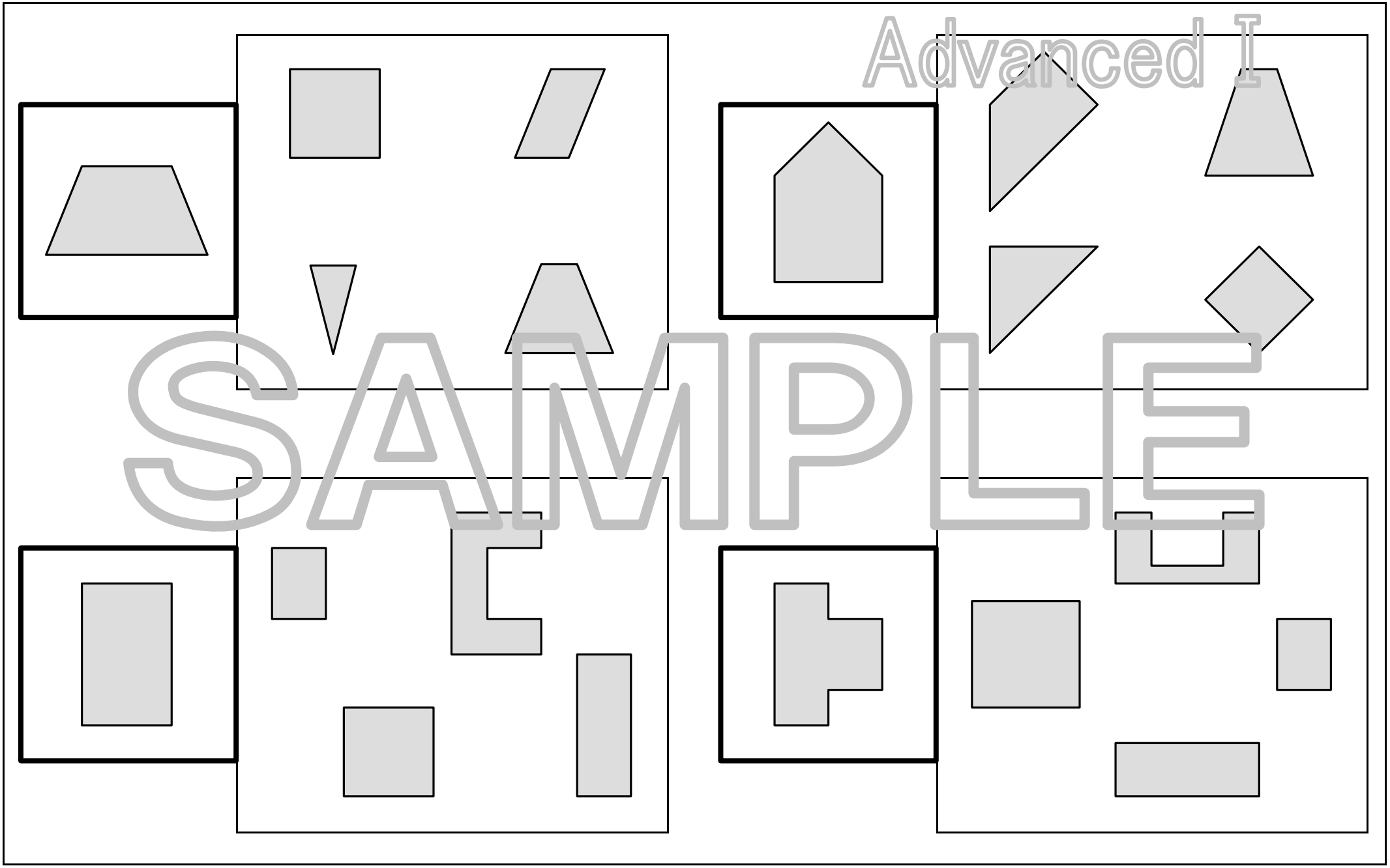

ふといわくのなかの かたちは、2まいのぱずるで できています。その 2まいのぱずるを それぞれ みぎからえらんで、〇をつけましょう。

図形の構成

Advanced I
SAMPLE

Copyright(C) *i-wish academy* Inc. All rights reserved.

3

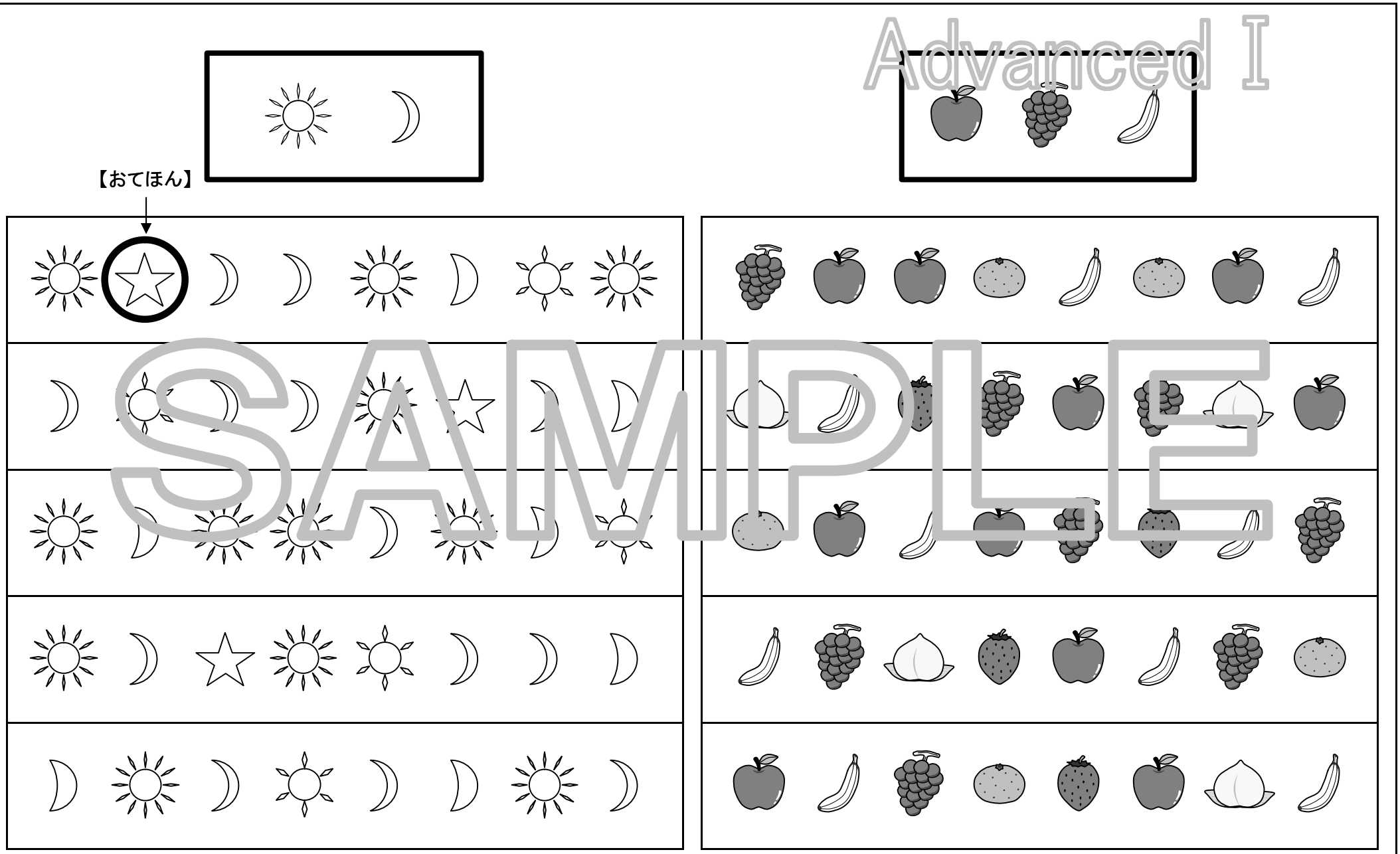

うえの ふとい わくの なかに ない えに、〇をつけましょう。

観 察 力

Advanced I
SAMPLE

Copyright(C) *i-wish academy* Inc. All rights reserved.

4

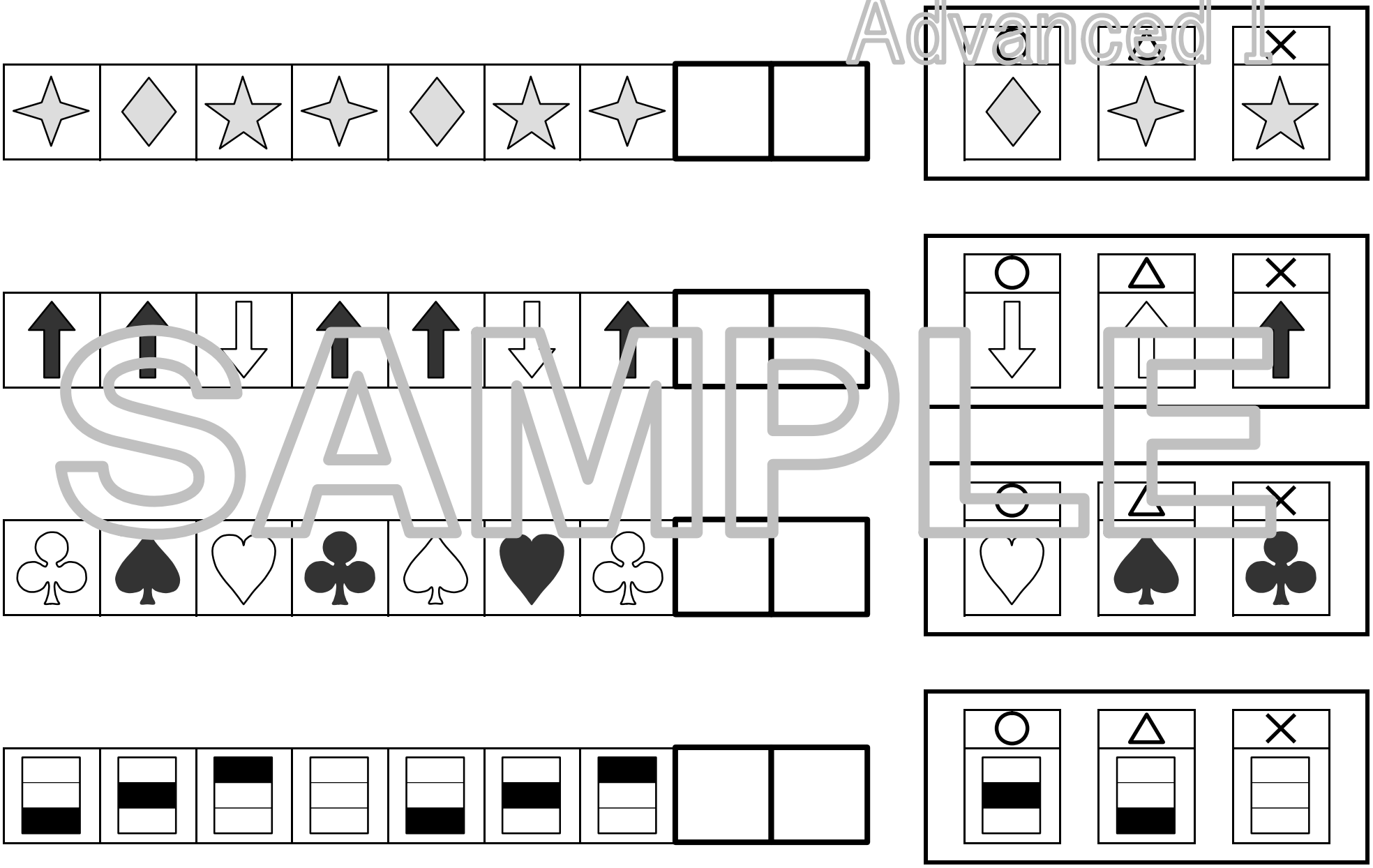

えやしるしが きまりよく ならんでいます。あいているところに はいるものを みぎからえらんで、そのうえにある しるしを かきいれましょう。

規則性の推理

Advanced I
SAMPLE

Copyright(C) *i-wish academy* Inc. All rights reserved.

5 あてはまるものを 1つずつ えらんで、○をつけましょう。

知　識

Advanced I

つぎのうち、はるの きせつのもの。

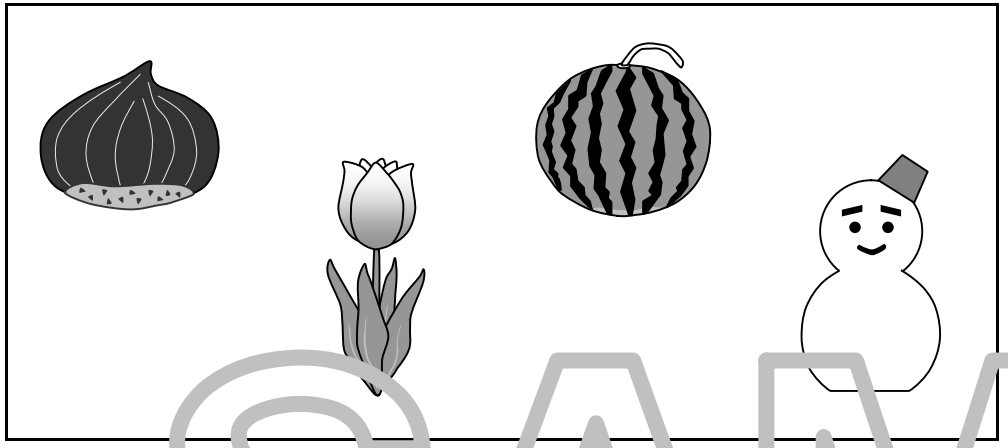

つぎのうち、ふゆの きせつのもの。

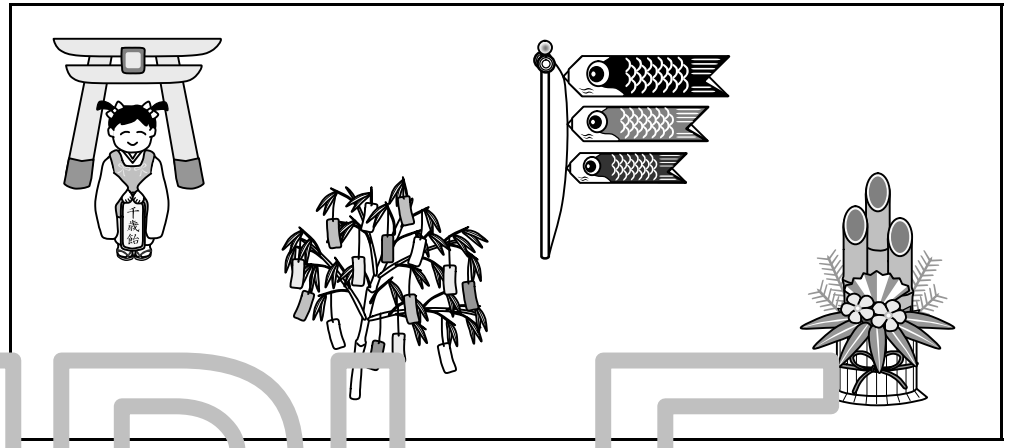

つぎのうち、なつの きせつのもの。

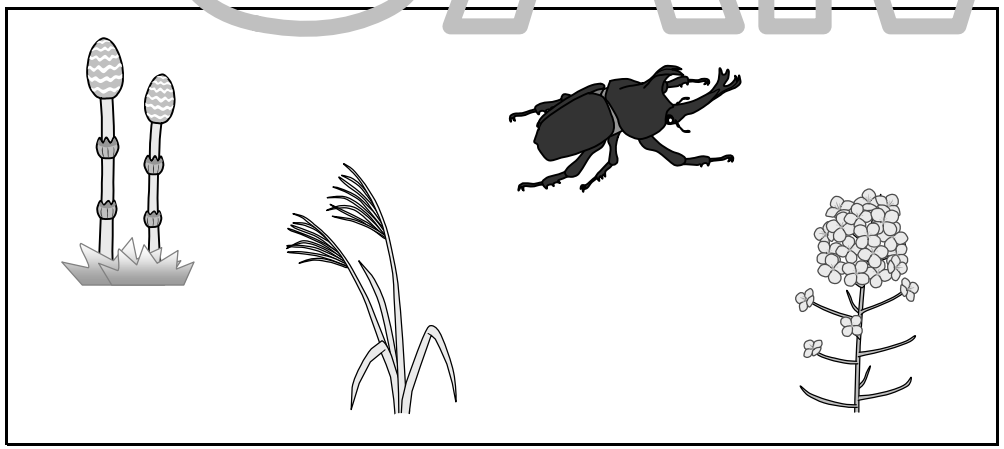

つぎのうち、ふゆの きせつのもの。

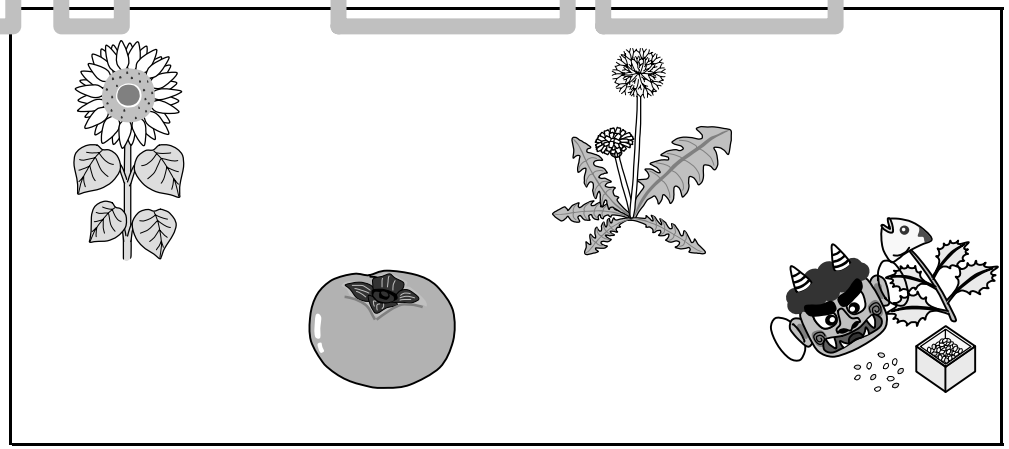

SAMPLE

Copyright(C) *i-wish academy* Inc. All rights reserved.

6

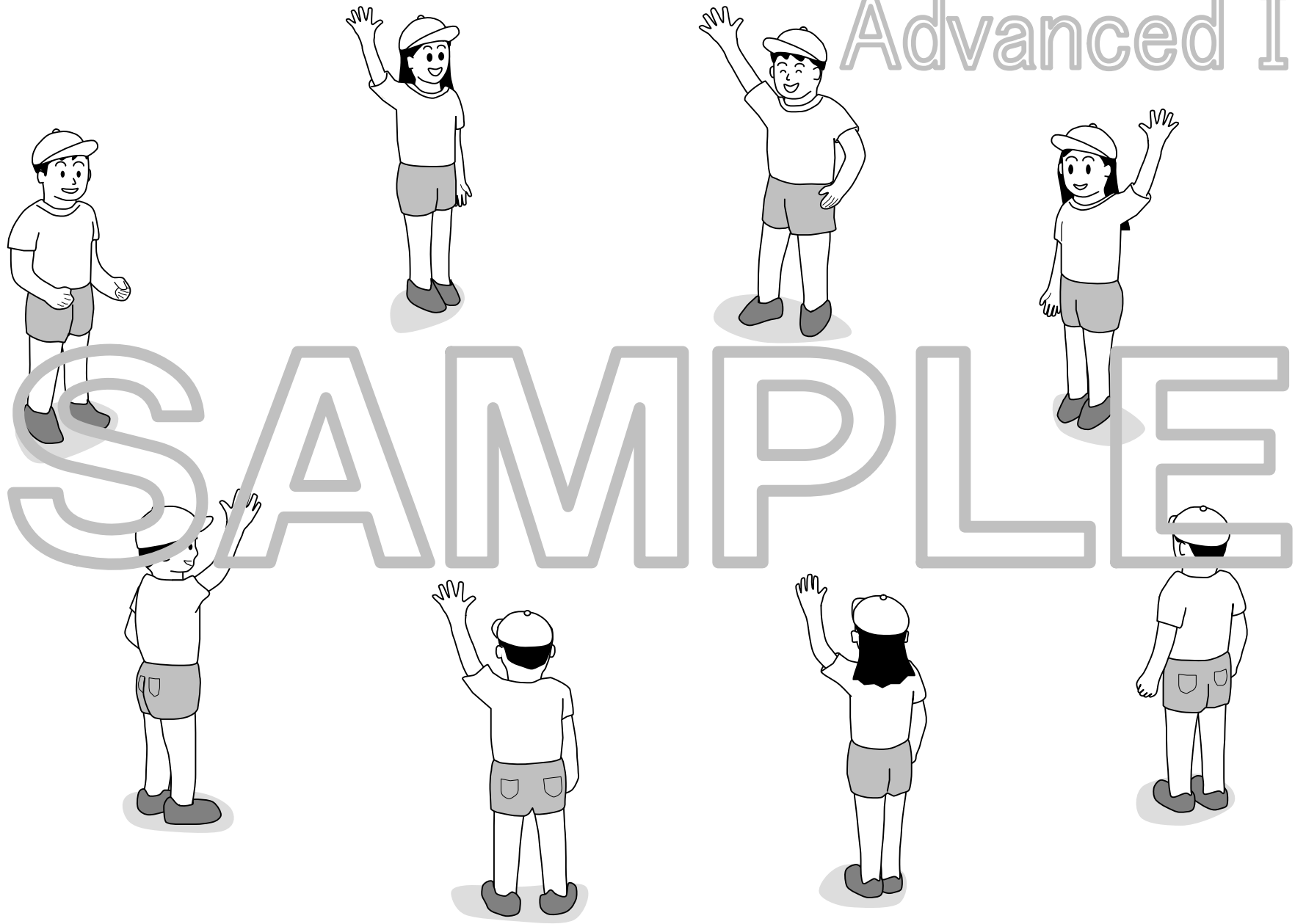

つぎのうち、みぎてを うえに あげている ひとに ○を、ひだりてを うえに あげている ひとに △を つけましょう。

左右の認識

Advanced I
SAMPLE

Copyright(C) *i-wish academy* Inc. All rights reserved.

7

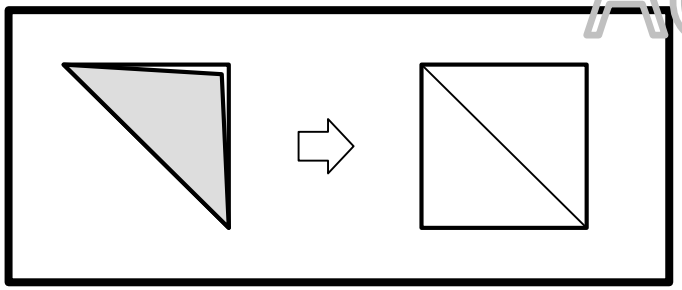

【おてほん】のように、1かいおった おりがみを ひらくと、せんができます。ふといわくのなかの おりがみを ひらいたときに できるせんを、みぎから 1つずつ えらんで、○をつけましょう。

思　考

【おてほん】

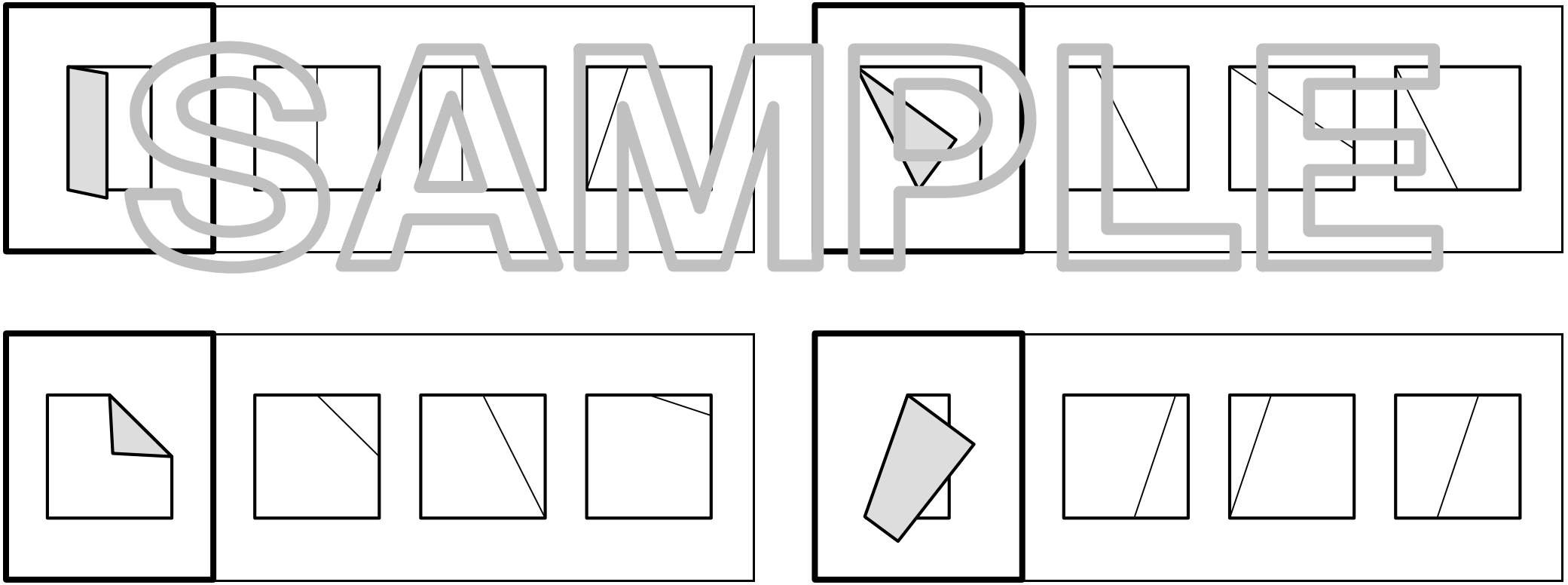

Advanced Ⅰ
SAMPLE

Copyright(C) *i-wish academy* Inc. All rights reserved.

8 しーそーで おもさくらべを しました。いちばん おもいものを したからえらんで、○をつけましょう。

思　考

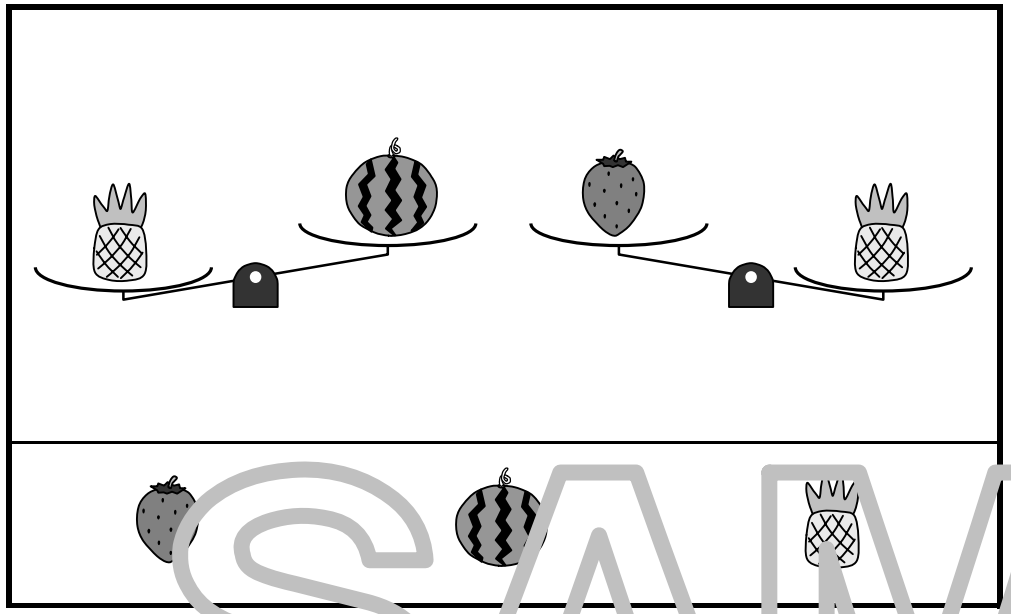

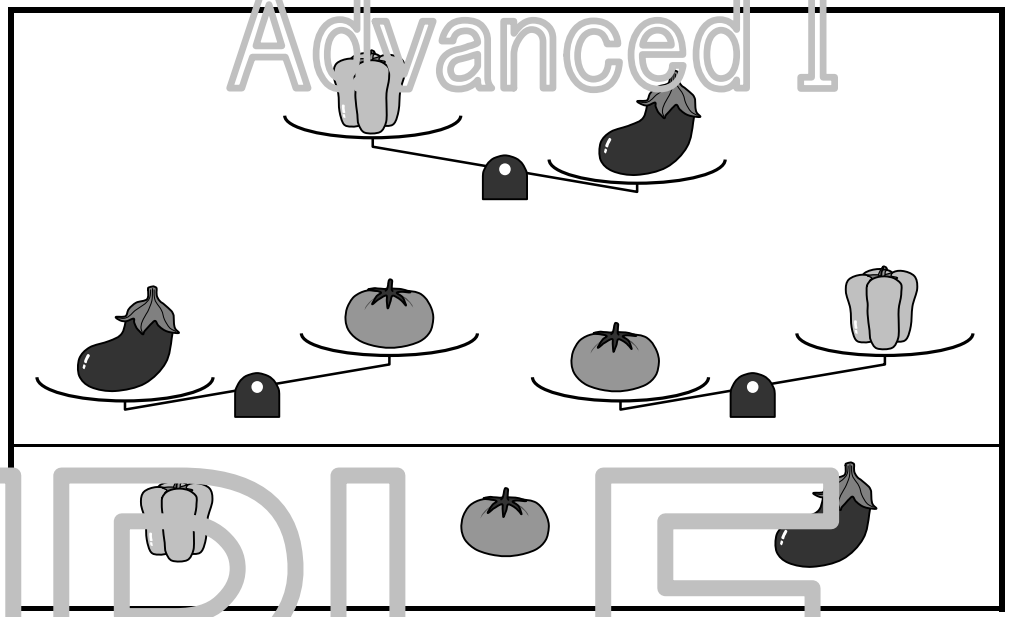

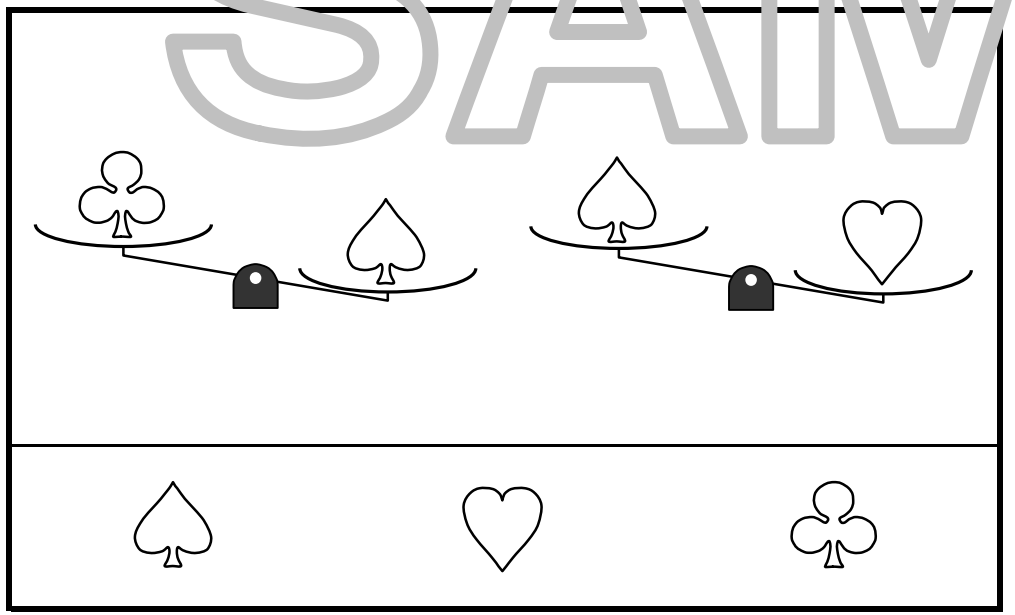

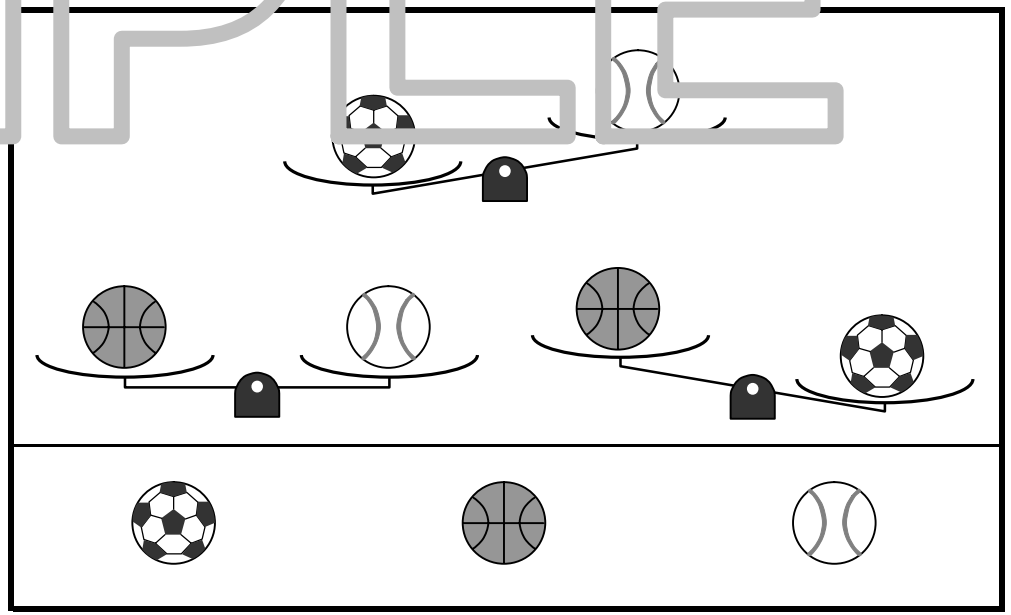

Advanced I
SAMPLE

Copyright(C) *i-wish academy* Inc. All rights reserved.

9

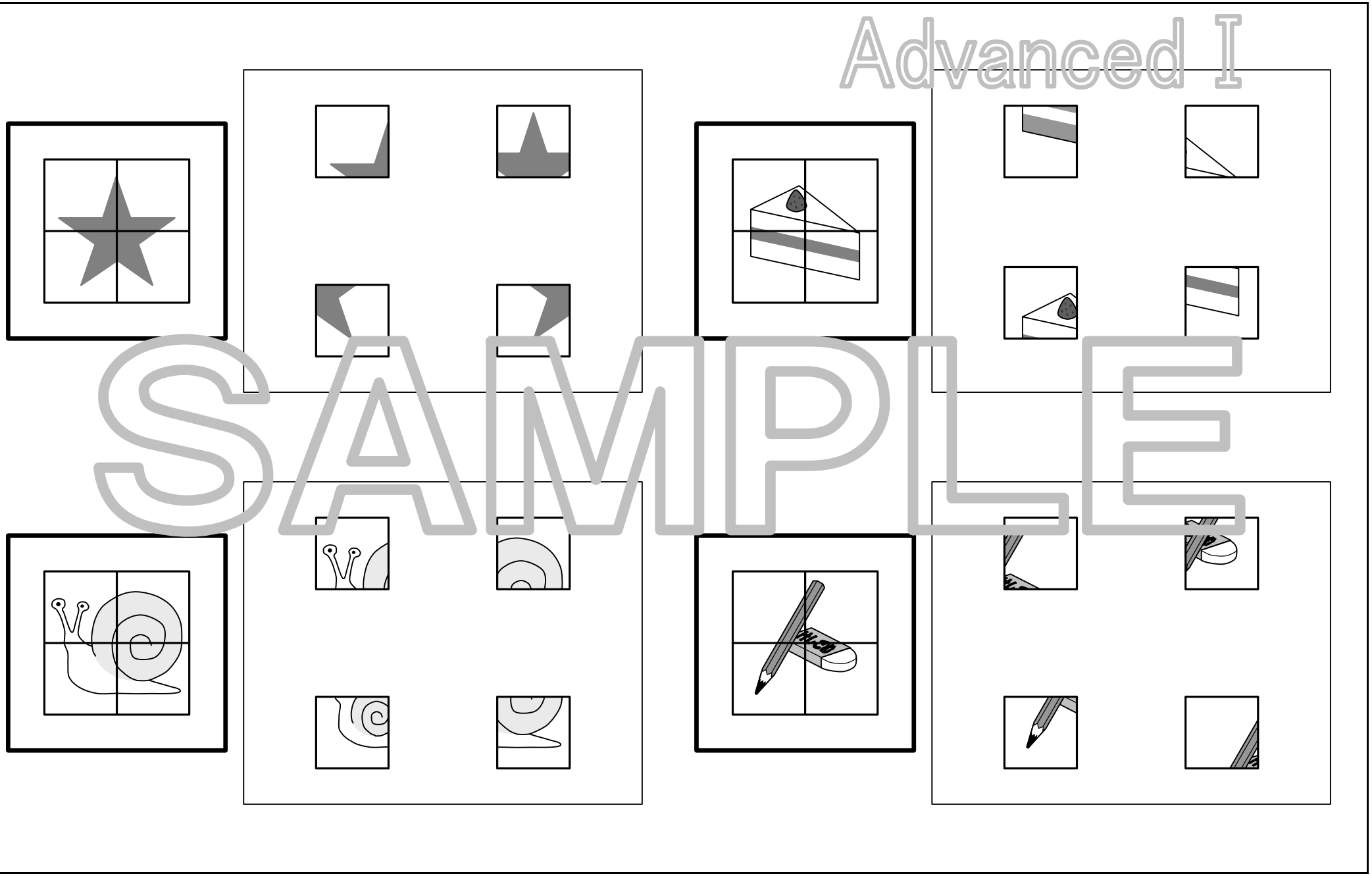

ひだりはしにある ぱずるを ばらばらにして、よこに おきました。ですが、おかしなものが それぞれ 1つずつ あります。その ぱずるを みぎから さがして、〇をつけましょう。

観 察 力

Advanced I
SAMPLE

Copyright(C) *i-wish academy* Inc. All rights reserved.

10

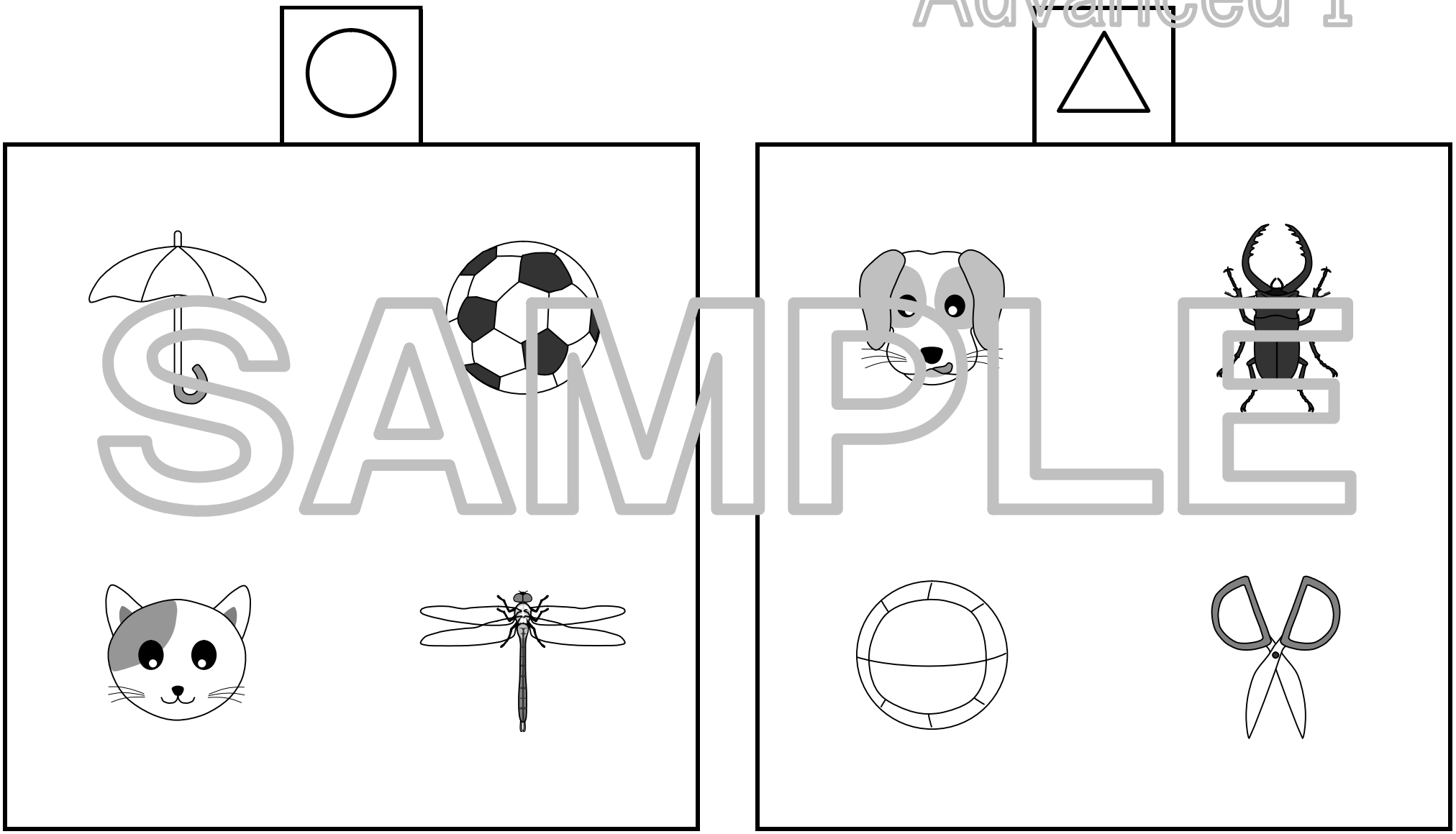

つぎのえを よくみて おぼえましょう。（45秒）

記 憶（絵）

Advanced I

SAMPLE

Copyright(C) *i-wish academy* Inc. All rights reserved.

10

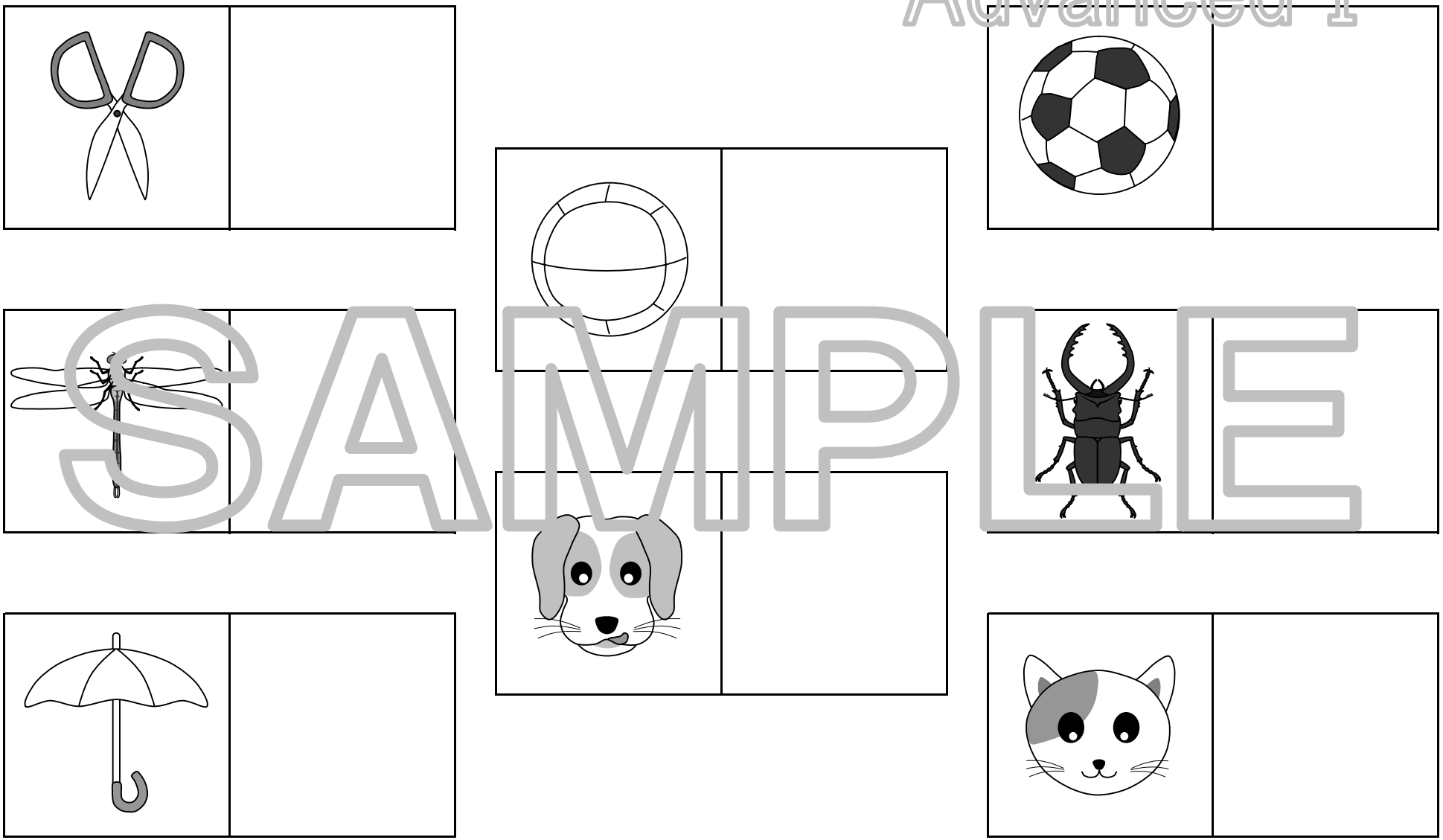

いま おぼえた えで、ひだりがわの しかくに あったえには ○を、みぎがわの しかくにあった えには △を、よこの わくのなかに かきましょう。

記 憶（絵）

Advanced Ⅰ
SAMPLE

Copyright(C) *i-wish academy* Inc. All rights reserved.