★ しるしをかく れんしゅうを しましょう。

記号の練習

（1）

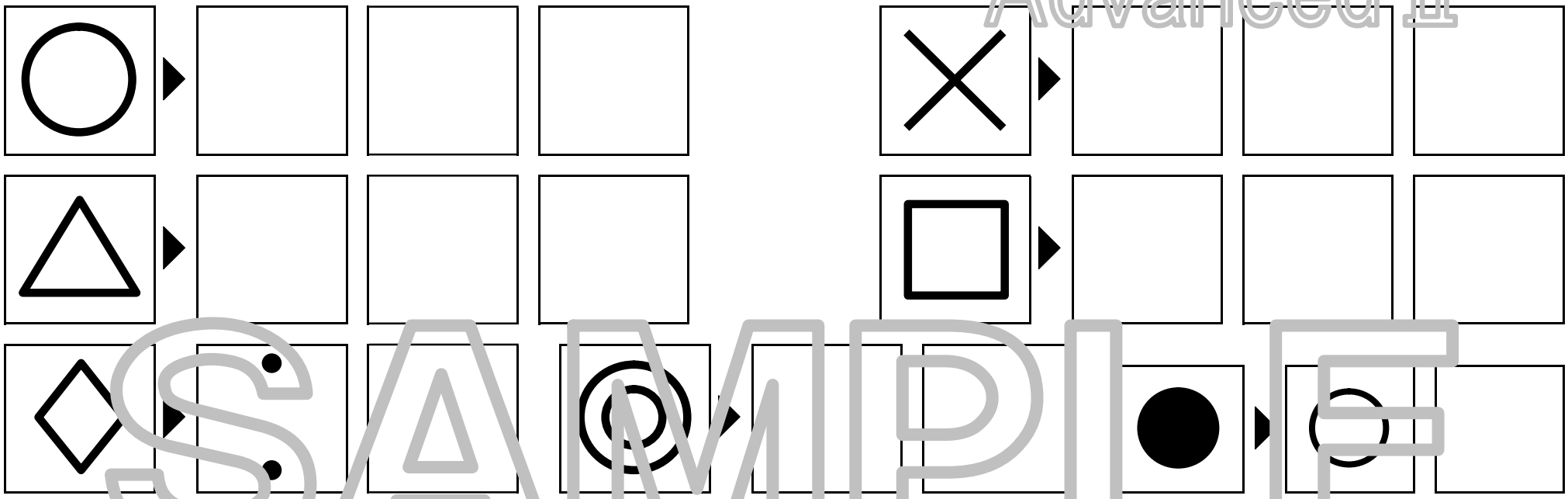

しるしを きれいに かきましょう。

（2） できるだけ はやく、ますめのなかに ○をかいていきましょう。 （時間を計って記録しましょう。）

（　　秒）

Advanced Ⅱ
SAMPLE

Copyright(C) *i-wish academy* Inc. All rights reserved.

1

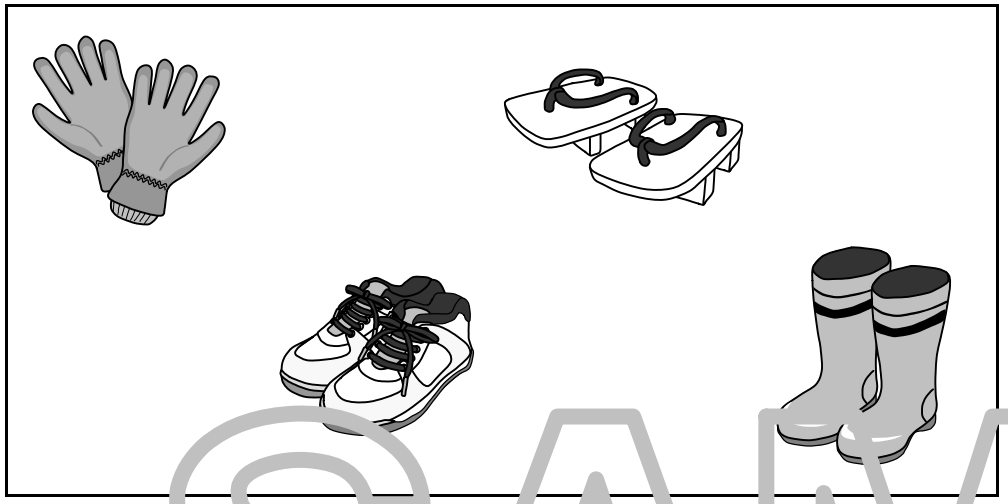

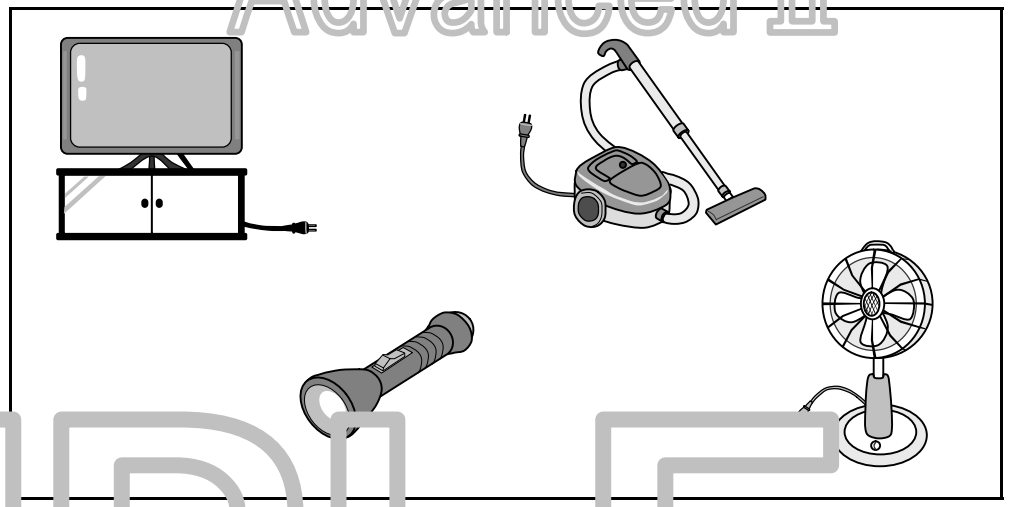

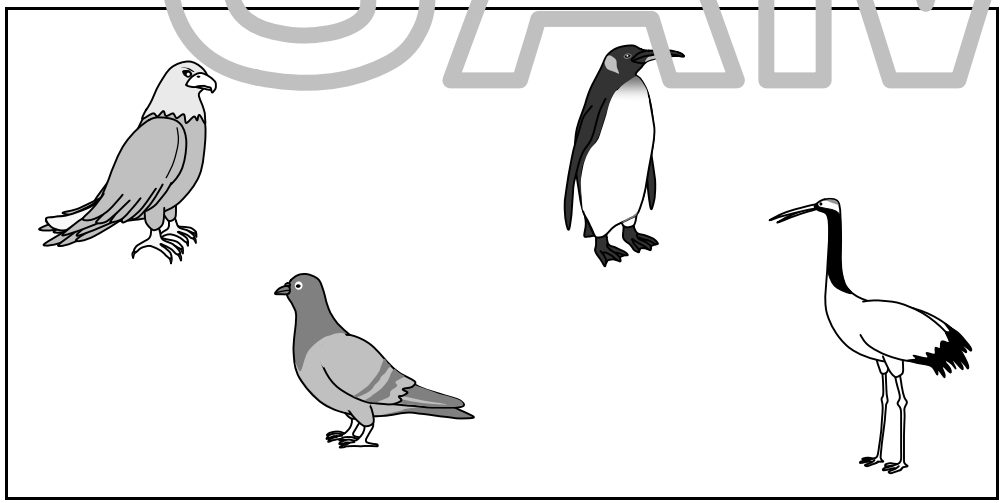

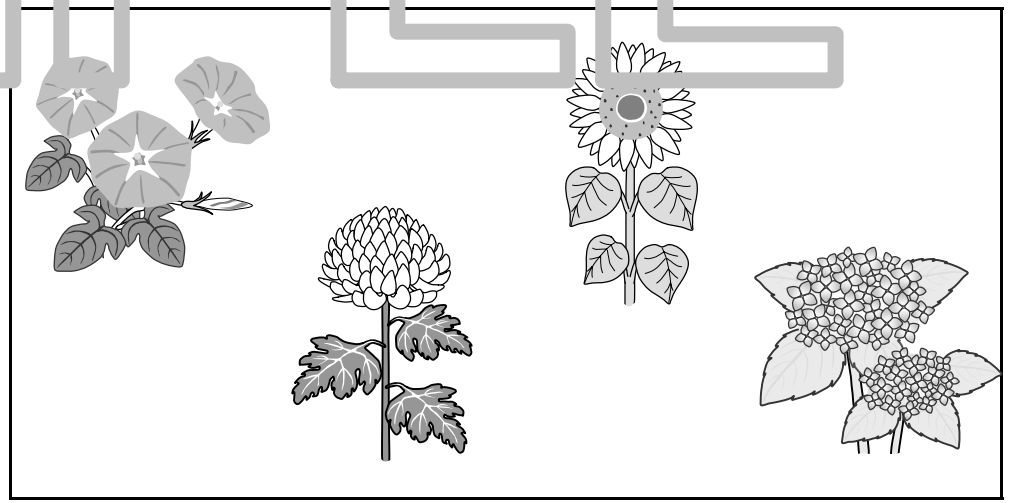

しかくのなかで、ほかとはちがう なかまのものを それぞれ 1つずつ えらんで、○をつけましょう。

知　識

Advanced Ⅱ
SAMPLE

Copyright(C) *i-wish academy* Inc. All rights reserved.

2

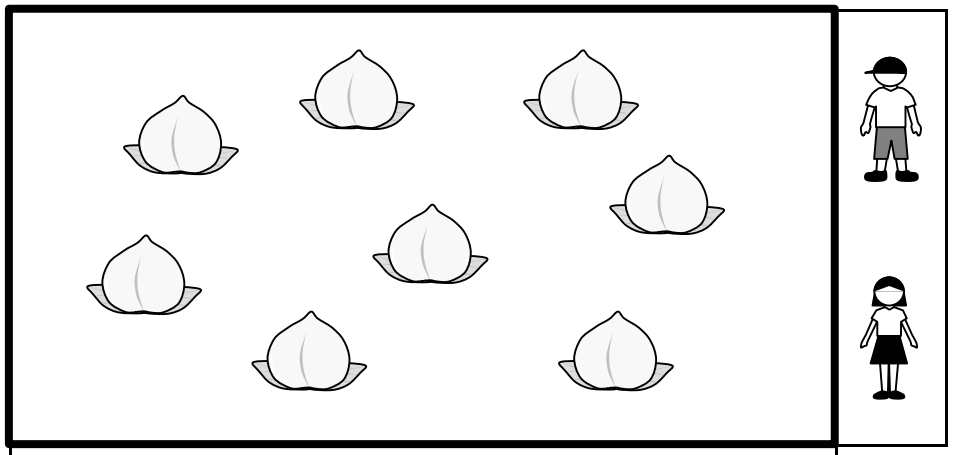

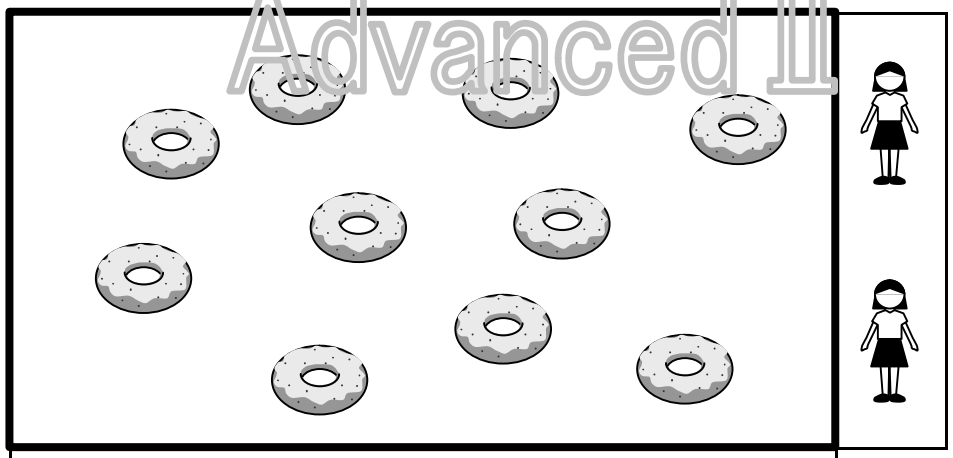

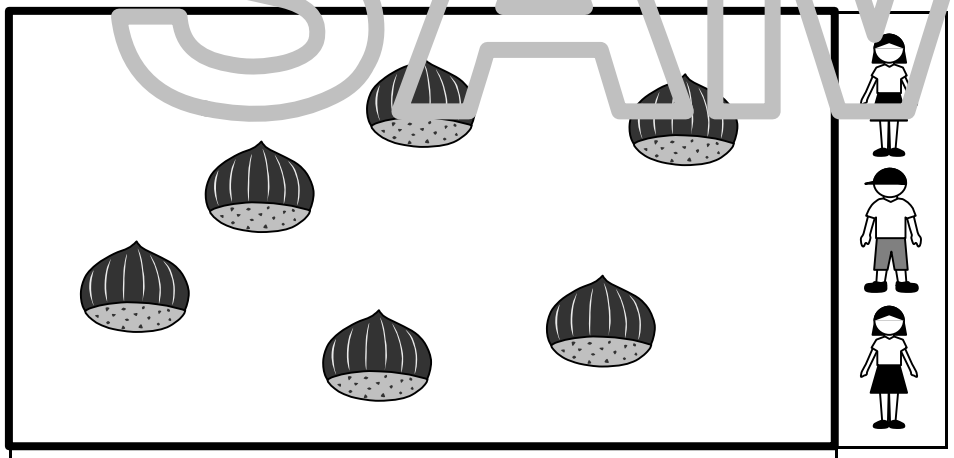

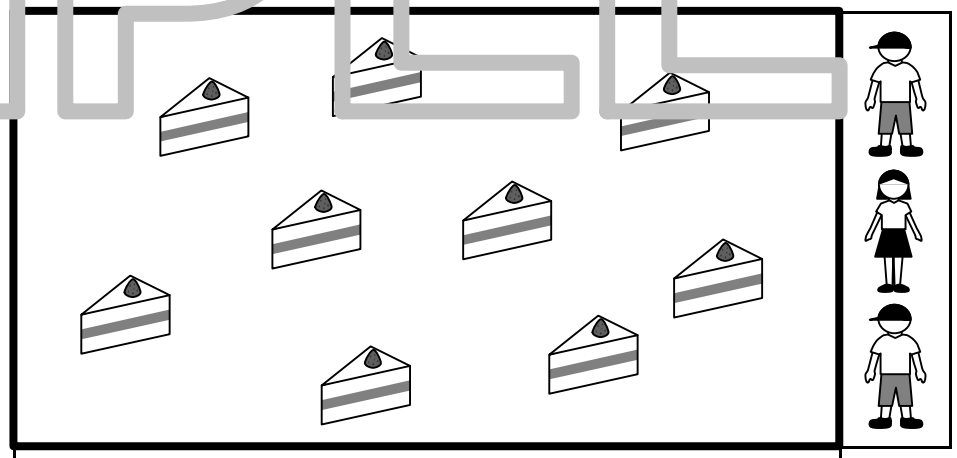

ふといわくのなかのものを、よこにいる ひとたちで なかよくわけると、ひとりはいくつ もらえるでしょうか。そのかずだけ、したのわくのなかに、〇をかきましょう。

数

Advanced Ⅱ
SAMPLE

Copyright(C) *i-wish academy* Inc. All rights reserved.

3

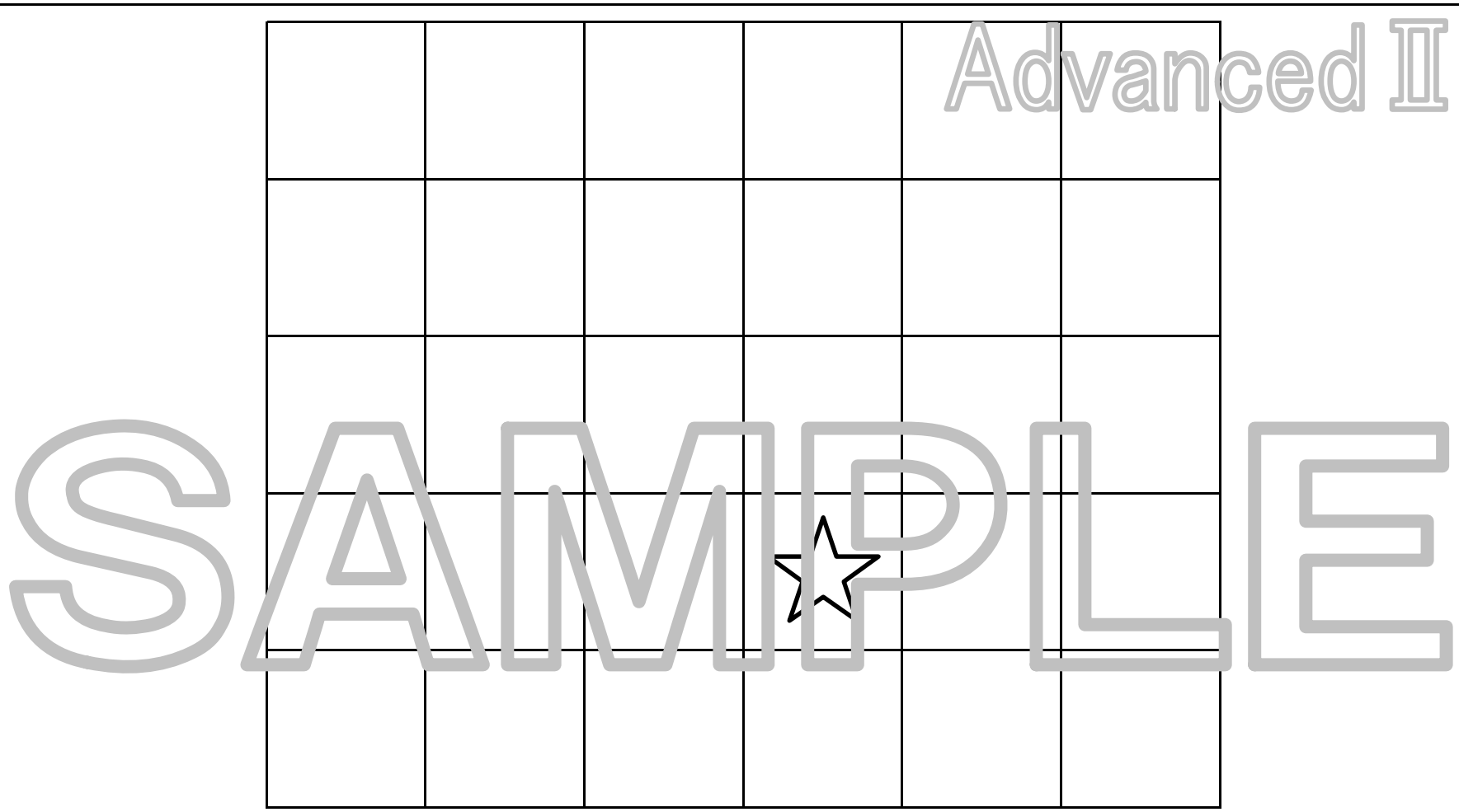

したのもんだいに こたえましょう。

位置・場所

うえから 3ばんめ、ひだりから 2ばんめの ますに、○を かきましょう。

したから 2ばんめ、みぎから 4ばんめの ますに、△を かきましょう。

したから 4ばんめ、ひだりから 5ばんめの ますに、×を かきましょう。

いちばんしたの、みぎから 2ばんめの ますに、□を かきましょう。

☆（ほしじるし）の ますから しゅっぱつして、ひだりに3つ、うえに3つ すすんで ついたますに、●を かきましょう。

☆（ほしじるし）の ますから しゅっぱつして、うえに2つ、みぎに2つ、したに3つ すすんで ついた ますに、◎を かきましょう。

Copyright(C) *i-wish academy* Inc. All rights reserved.

4

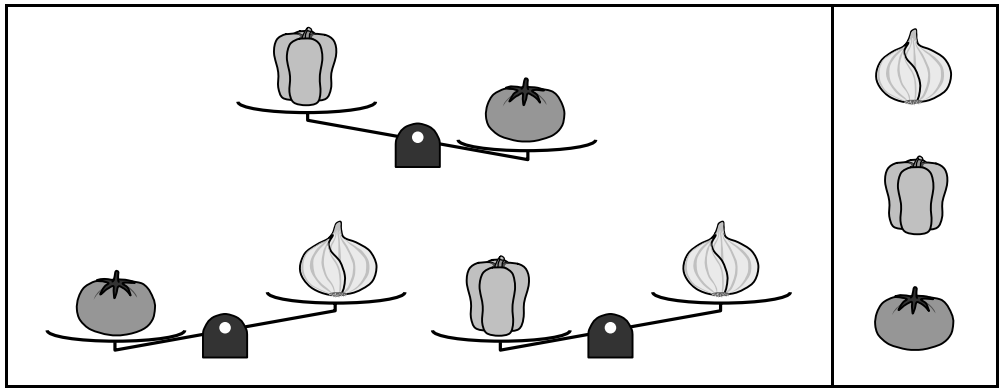

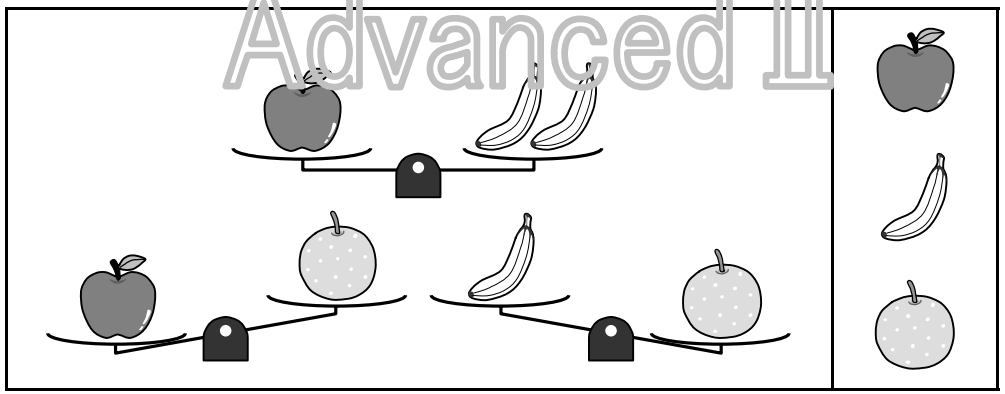

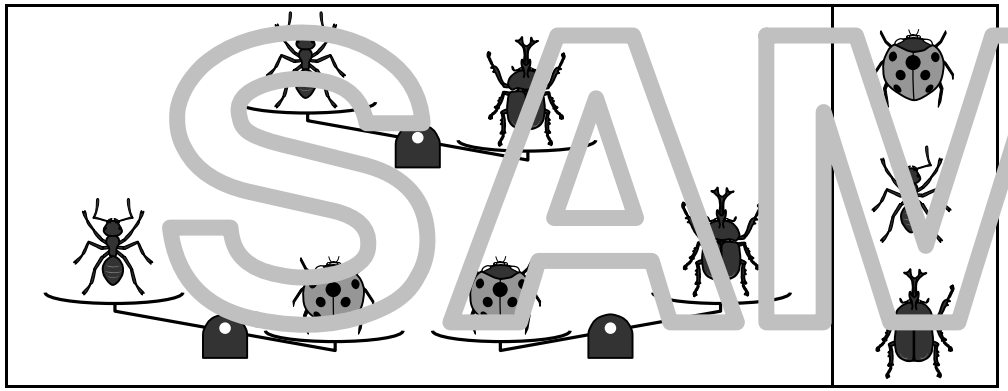

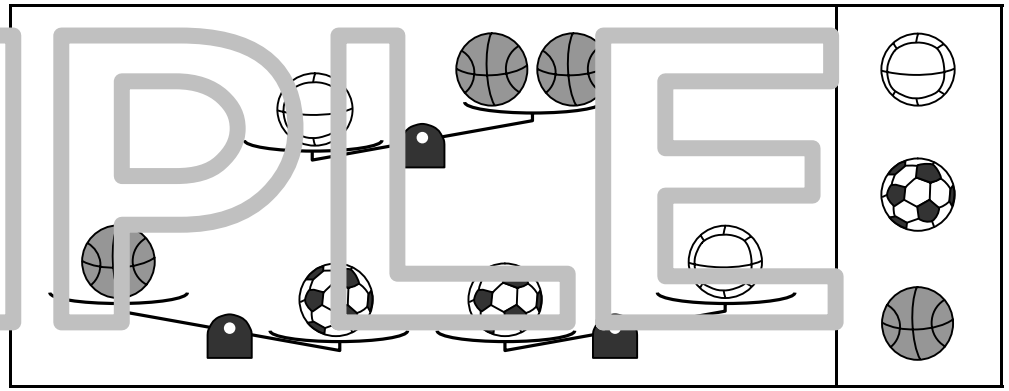

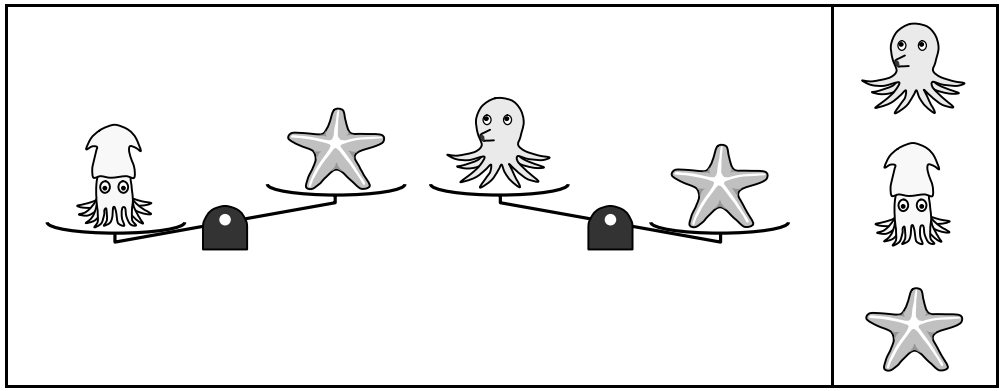

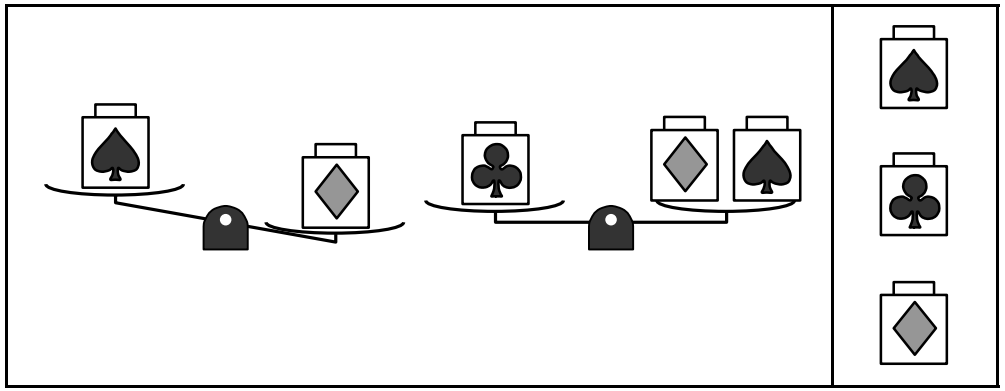

しーそーで おもさくらべを しました。いちばん おもいものには ○を、2ばんめに おもいものには △を、それぞれ つけましょう。しるしは みぎのえに つけましょう。

思　考

Advanced Ⅱ
SAMPLE

Copyright(C) *i-wish academy* Inc. All rights reserved.

5

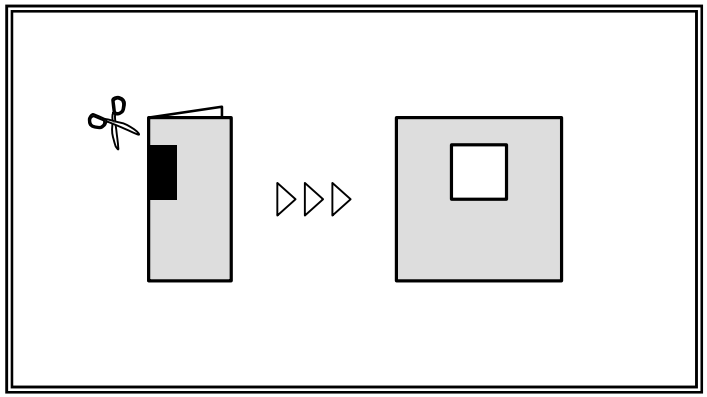

ふといわくのなかの、2つにおった おりがみの くろいところを【おてほん】のように きりとって ひろげると、どのように なるでしょうか。みぎから 1つずつ えらんで、〇をつけましょう。

切り絵の展開

【おてほん】

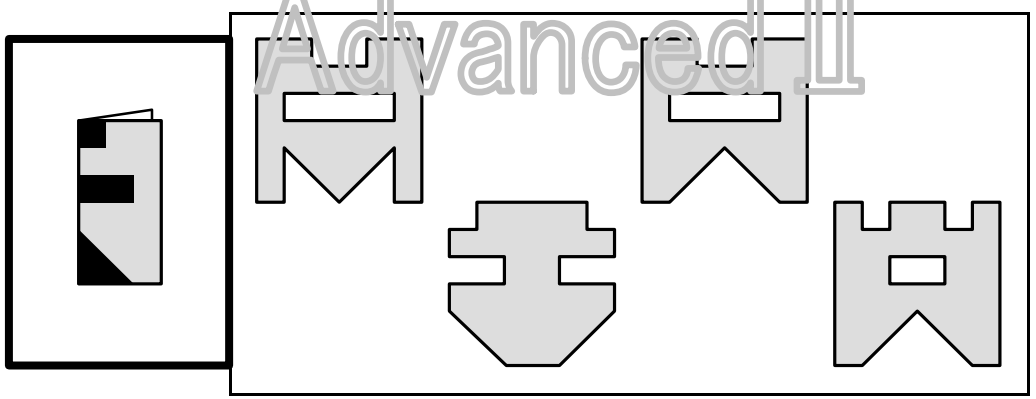

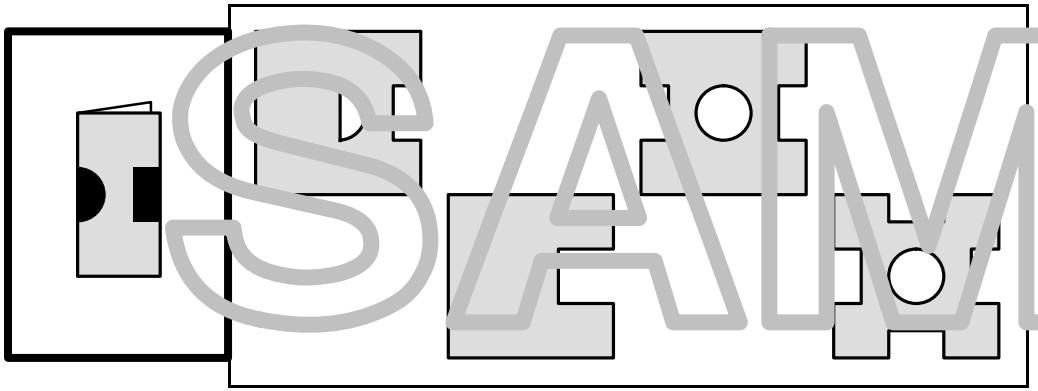

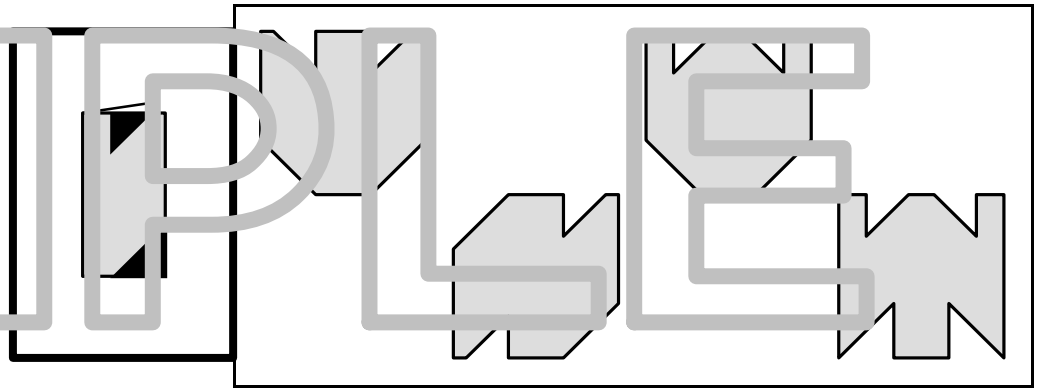

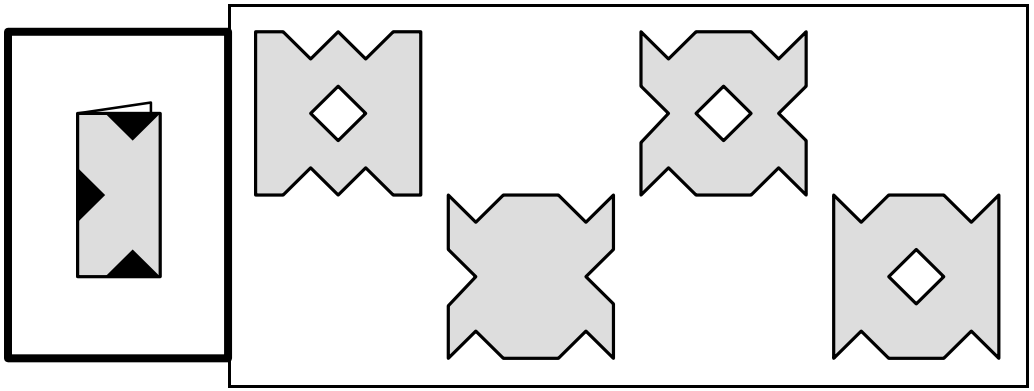

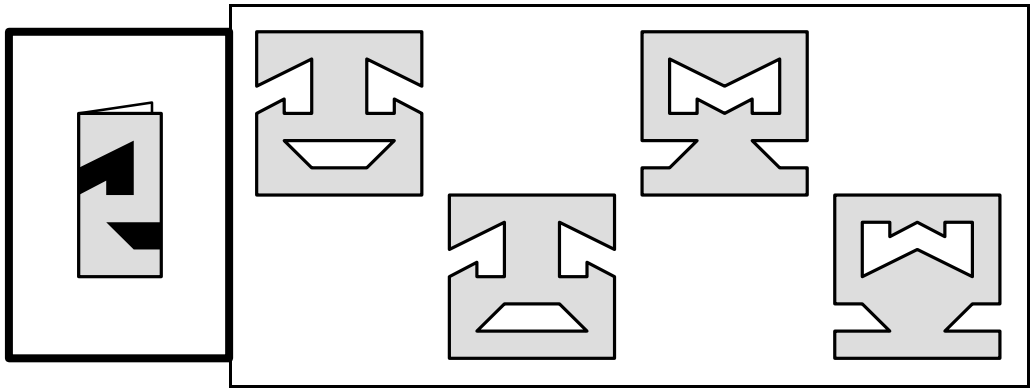

Advanced Ⅱ
SAMPLE

Copyright(C) *i-wish academy* Inc. All rights reserved.

6

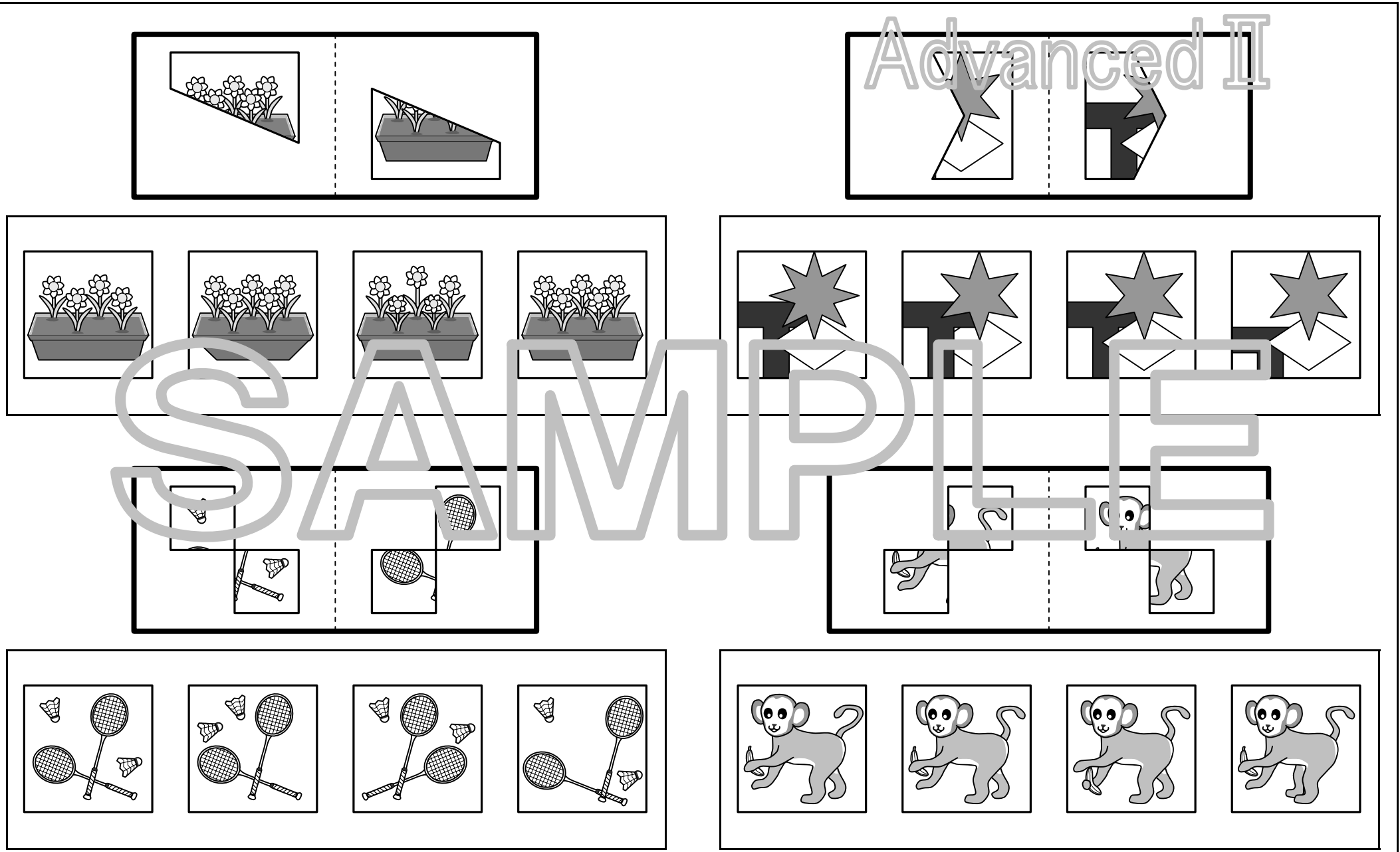

うえの ふとわくのなかの 2つのえを あわせてできるえを、したから 1つずつ えらんで、○をつけましょう。

観察力・思考

Advanced Ⅱ
SAMPLE

Copyright(C) *i-wish academy* Inc. All rights reserved.

7

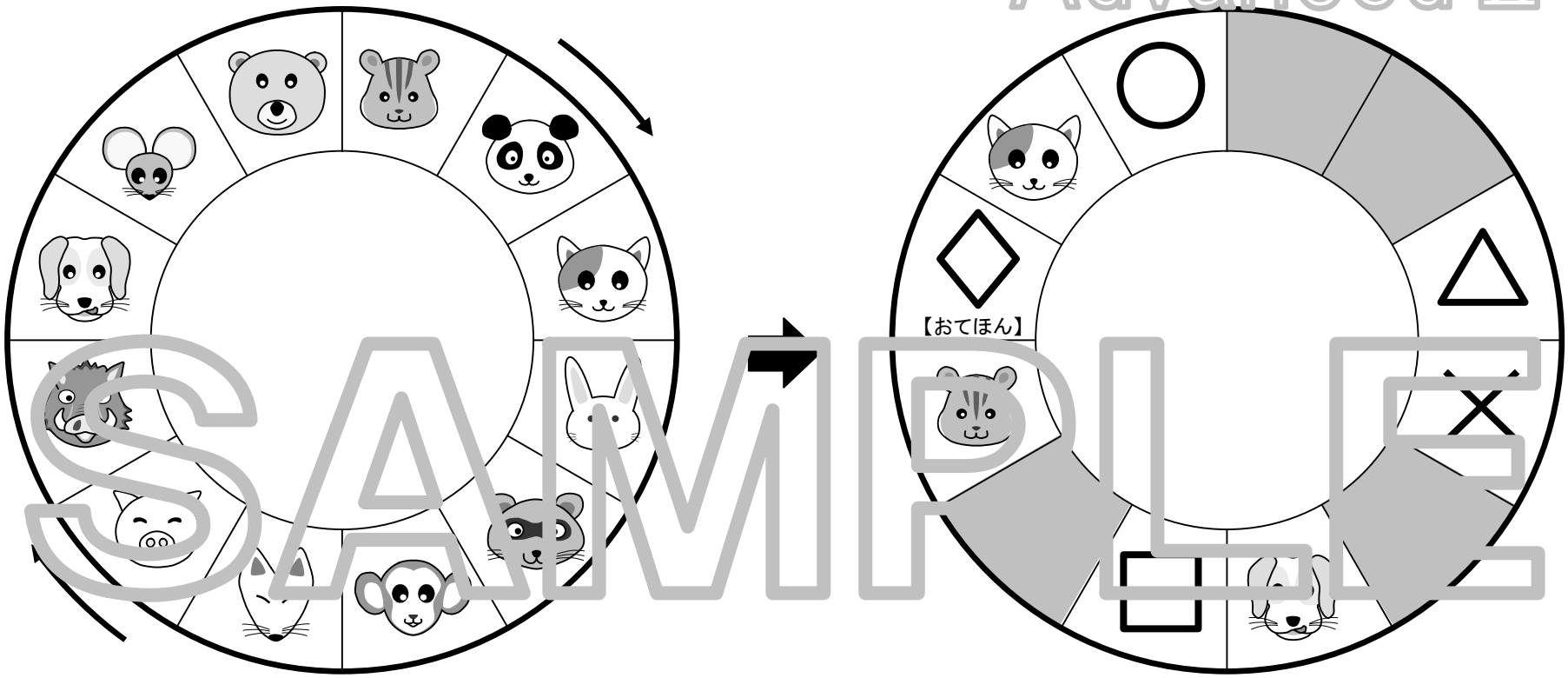

ぐるぐるまわる おへやに、どうぶつたちが います。そのおへやが なんかいか まわって、ひだりから みぎのえのように なりました。しるしがある おへやにいる どうぶつは、どれでしょうか。おへやと おなじしるしを、したの しかくのなかの どうぶつに つけましょう。

思考・推理

Advanced Ⅱ

SAMPLE

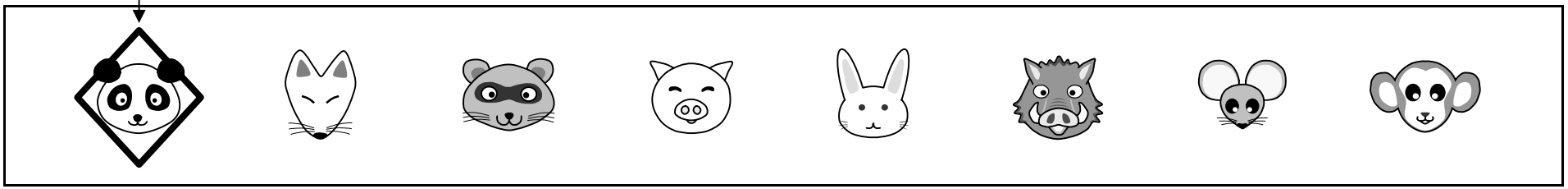

【おてほん】

Copyright(C) *i-wish academy* Inc. All rights reserved.

8

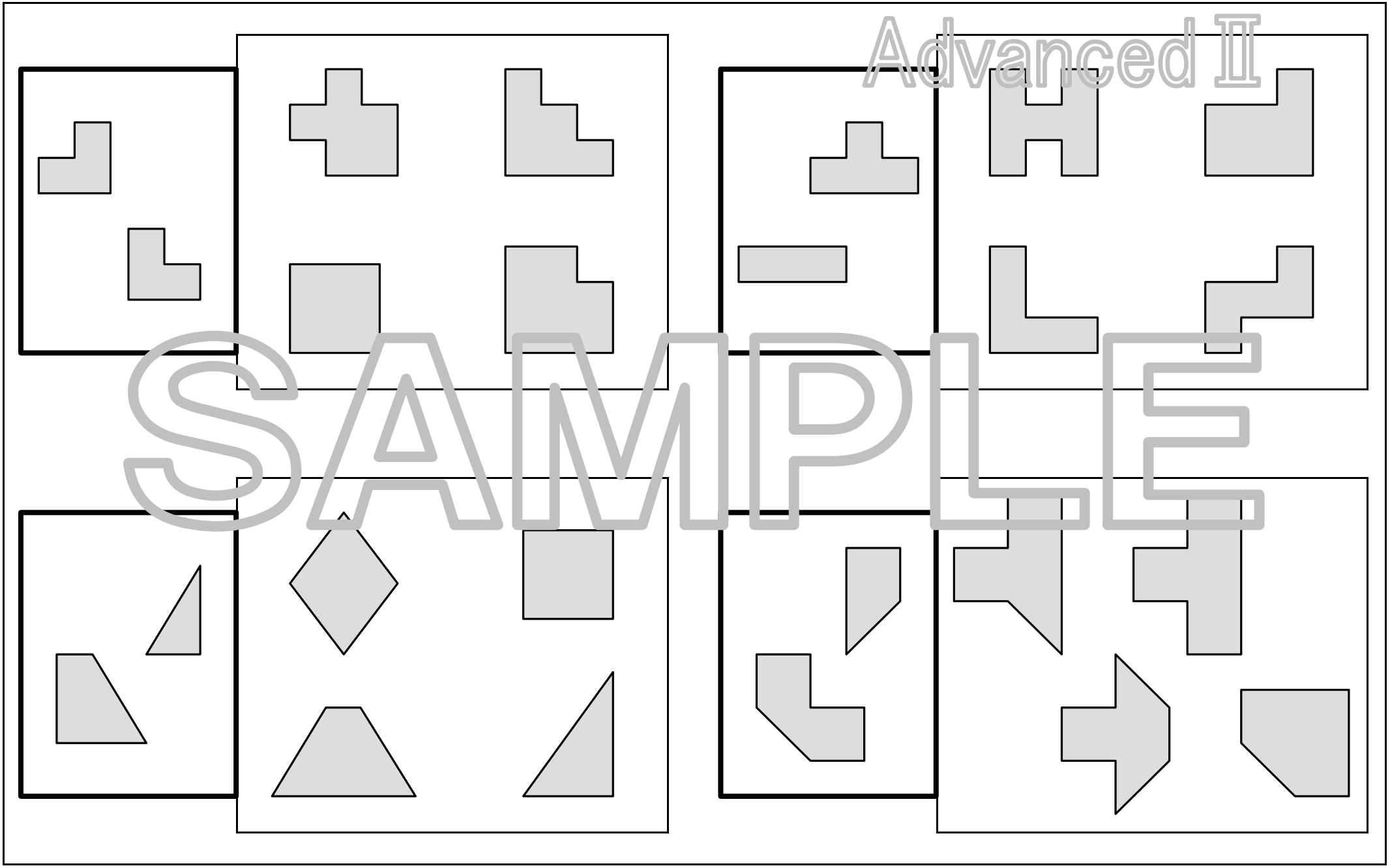

ふといわくのなかにある 2つのぱずるを あわせてできるかたちを、みぎから 1つずつ えらんで、○をつけましょう。ぱずるは、うらがえして つかうことは できませんので、ちゅういしてください。

図形の構成

Advanced Ⅱ
SAMPLE

Copyright(C) *i-wish academy* Inc. All rights reserved.

9

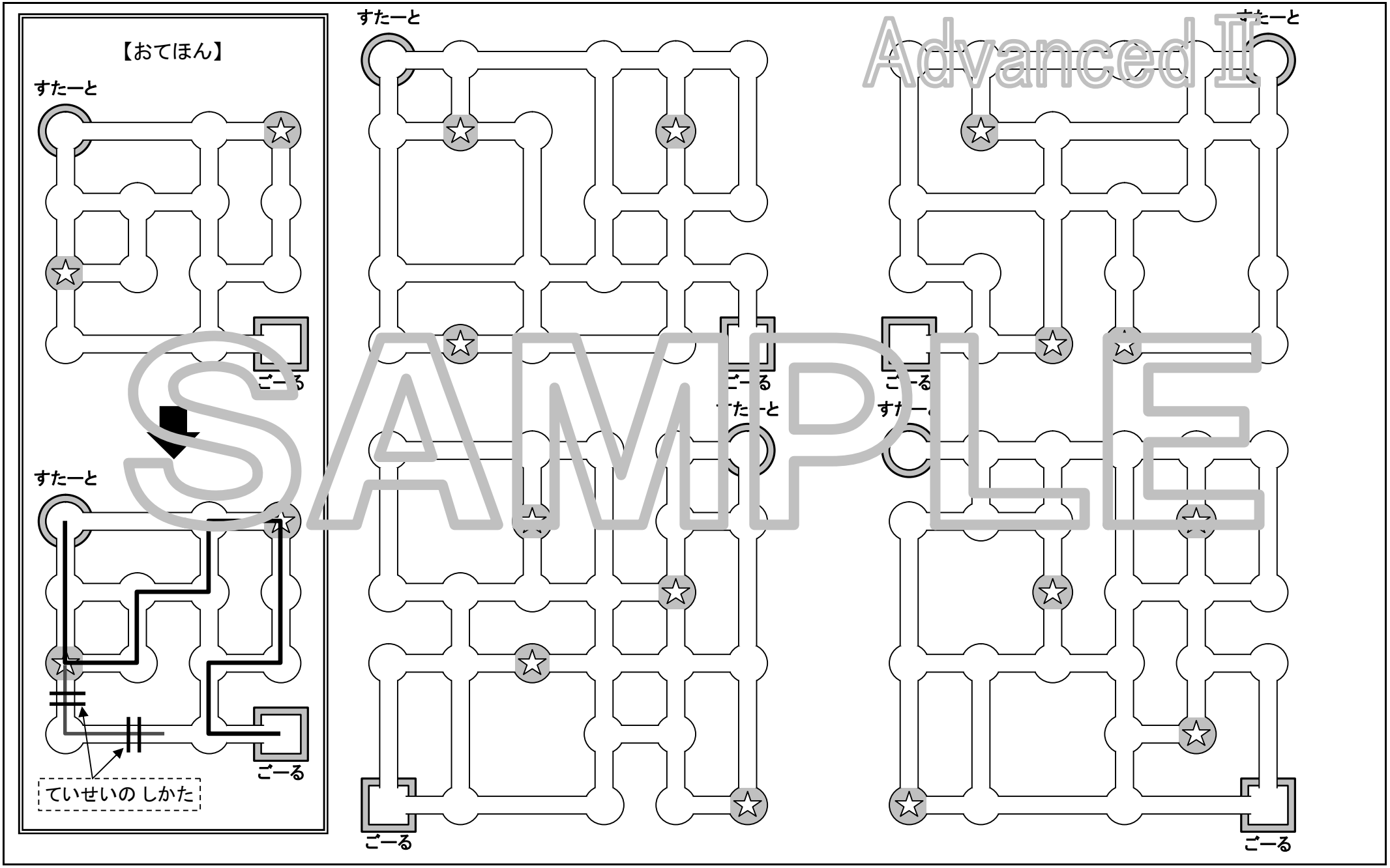

「すたーと」から しゅっぱつして、☆（ほし）があるところを かならず ぜんぶとおって、「ごーる」につく いきかたをさがし、せんを ひいてください。いちどとおった みちやばしょは、もういちど とおることは できませんので、ちゅういしてください。

迷 路

Copyright(C) *i-wish academy* Inc. All rights reserved.

10

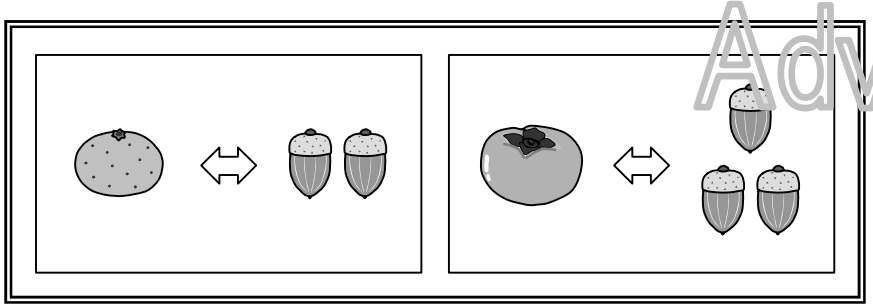

うえの にじゅうせんの わくのなかにあるように、みかん1こは どんぐり2こと、かき1こは どんぐり3こと こうかんできます。このとき、したのもんだいに こたえましょう。

思　考

ひだりの しかくにある くだものは、いくつの どんぐりと こうかんできますか。
こうかんできる どんぐりのかずだけ、よこのしかくに ○をかきましょう。

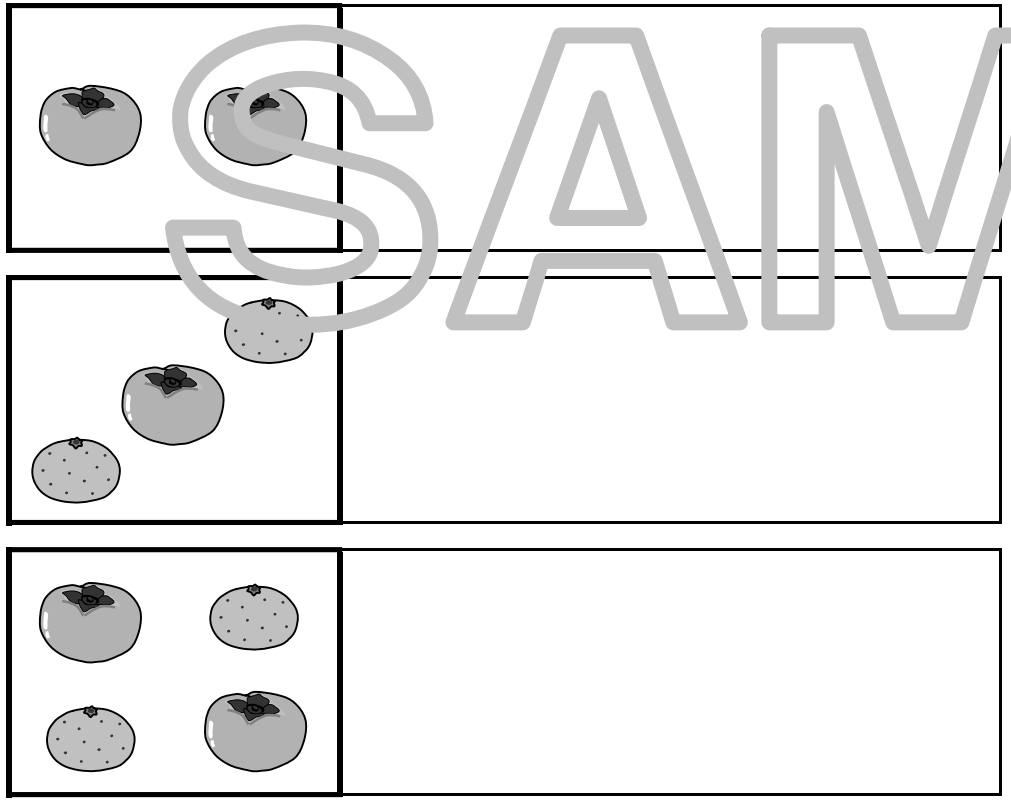

ひだりの しかくにある どんぐりで、ちょうど こうかんすることができるものを、みぎから1つずつ えらんで、○をつけましょう。

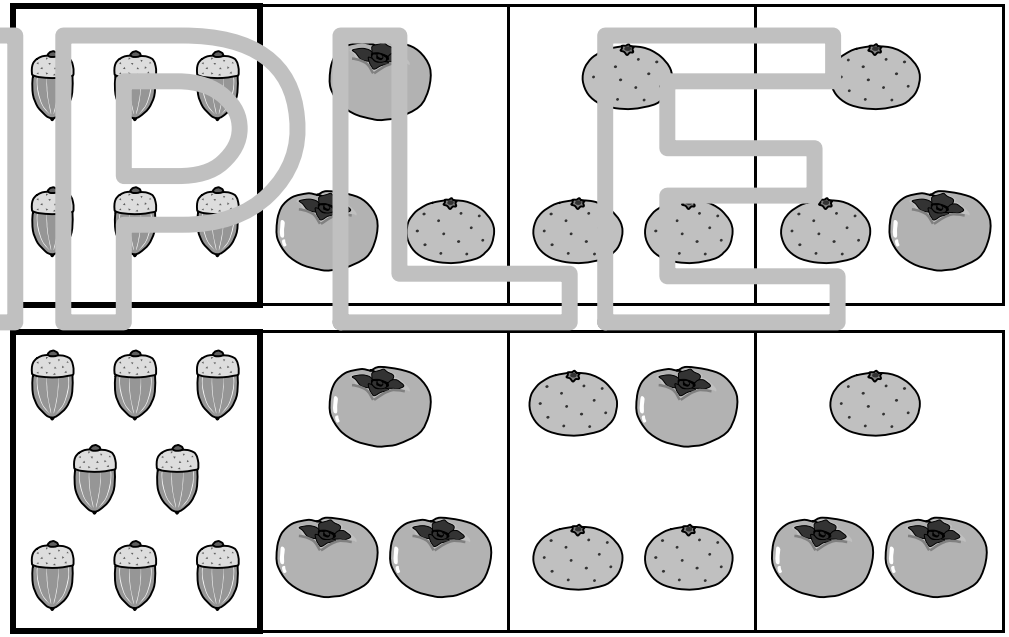

Advanced Ⅱ
SAMPLE

Copyright(C) *i-wish academy* Inc. All rights reserved.