★ しるしをかく れんしゅうを しましょう。

記号の練習

（1）

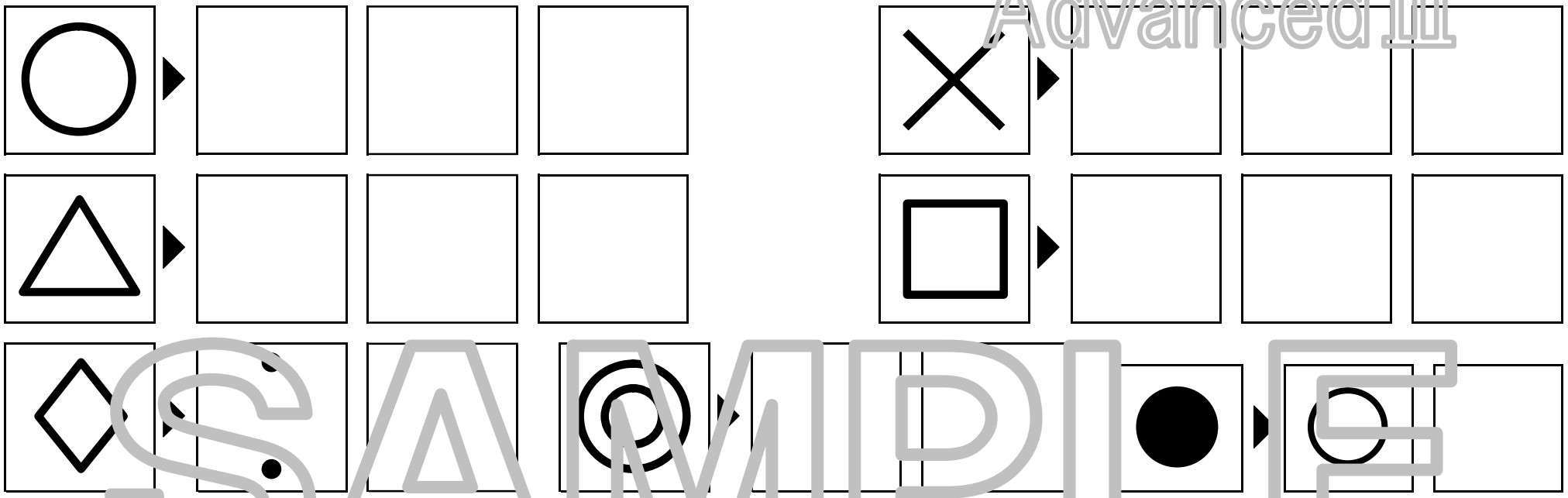

しるしを きれいに かきましょう。

（2）

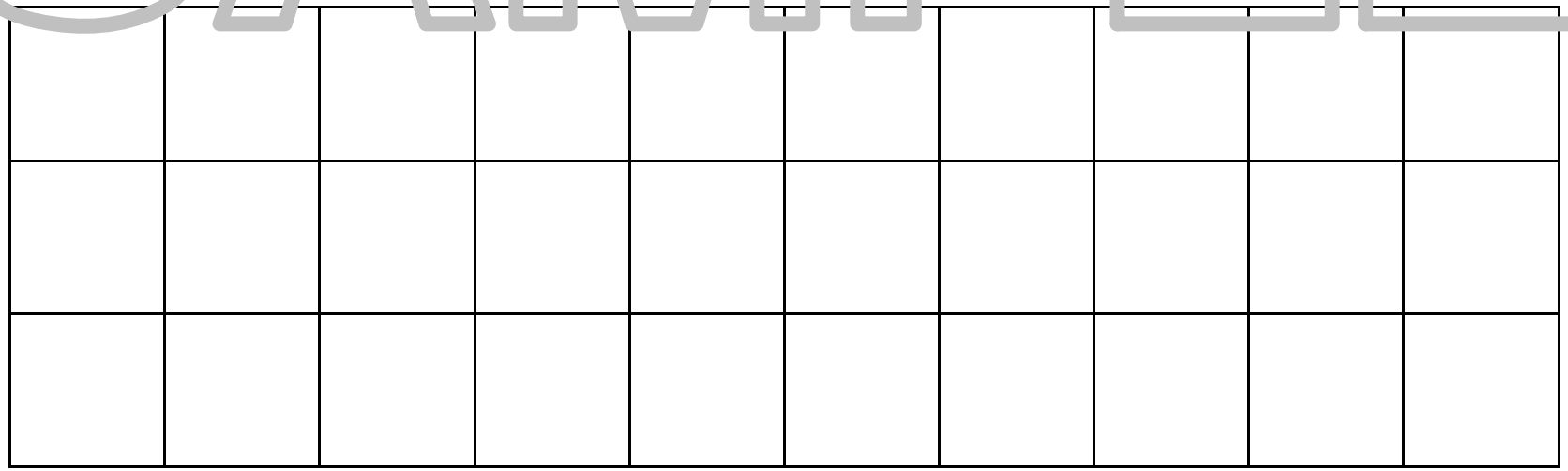

できるだけ はやく、まちがえないように しるしをかいていきましょう。 （30秒）

AdvancedⅢ
SAMPLE

Copyright(C) *i-wish academy* Inc. All rights reserved.

1 しろいぶろっくと、くろっぽいいろの おおきなぶろっくが あります。この 2しゅるいの ぶろっくを つかって、つみきを つくりました。つみきの なかに、しろいぶろっくと、くろっぽいいろのぶろっくは、それぞれ いくつ あるでしょうか。【おてほん】のように、したのえのよこに、それぞれの かずのぶんだけ、○をかきましょう。

数

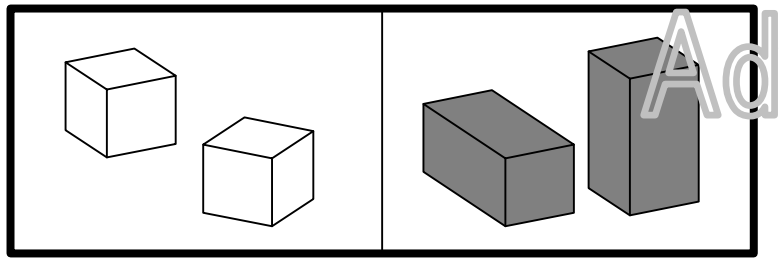

【おてほん】

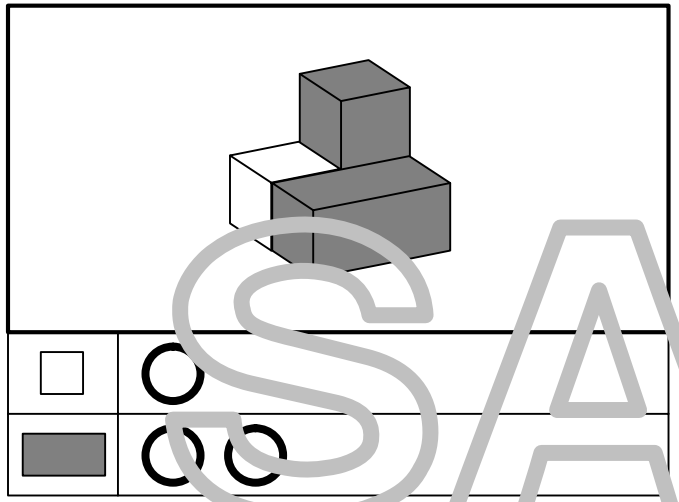

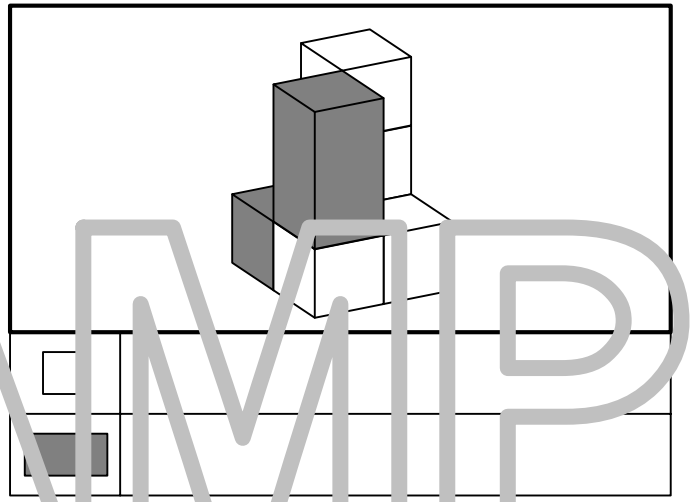

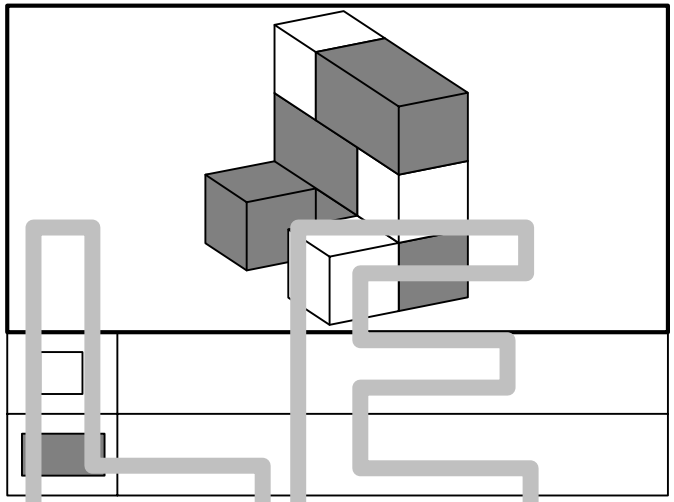

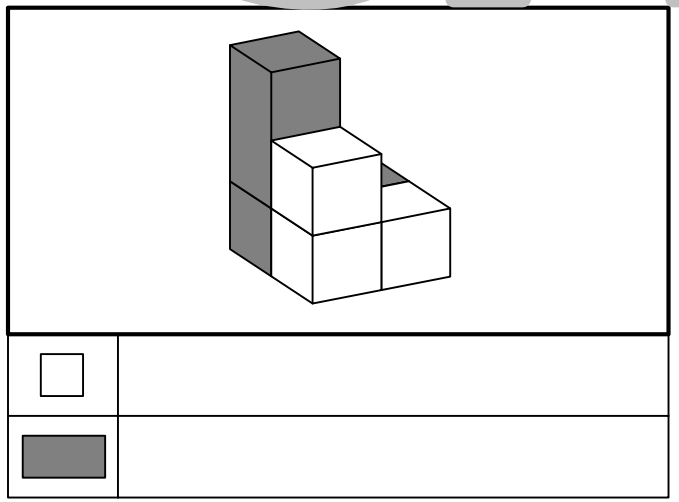

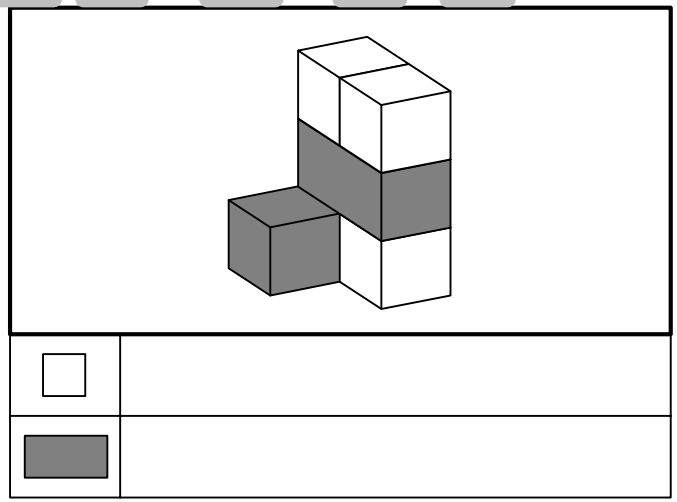

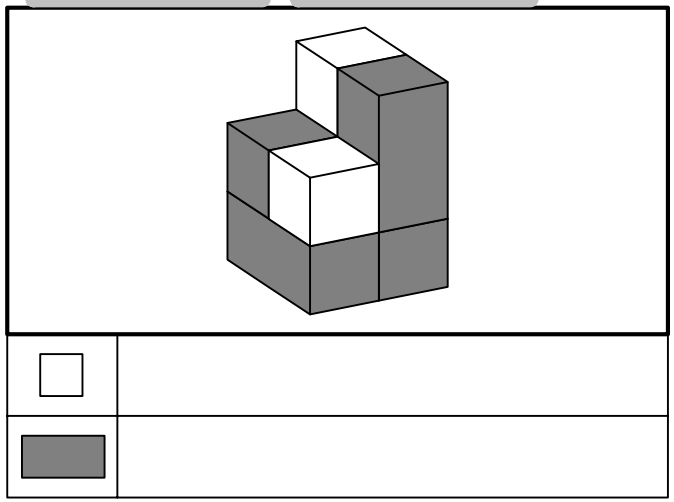

Advanced Ⅲ
SAMPLE

Copyright(C) *i-wish academy* Inc. All rights reserved.

2

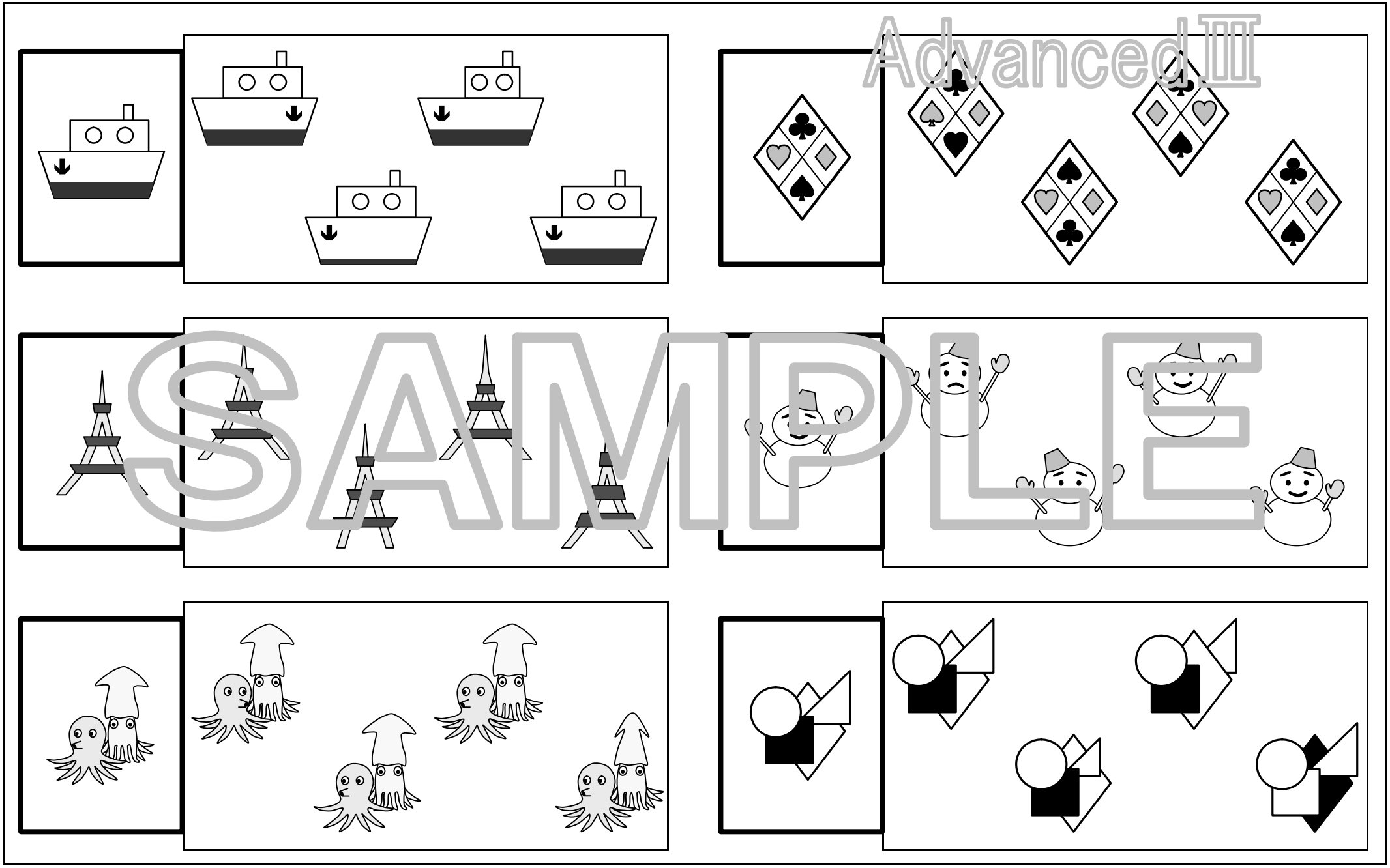

ひだりの ふとわくのなかのえと おなじえを、それぞれ 1つずつ さがして、○をつけましょう。

観 察 力

AdvancedⅢ
SAMPLE

Copyright(C) *i-wish academy* Inc. All rights reserved.

3

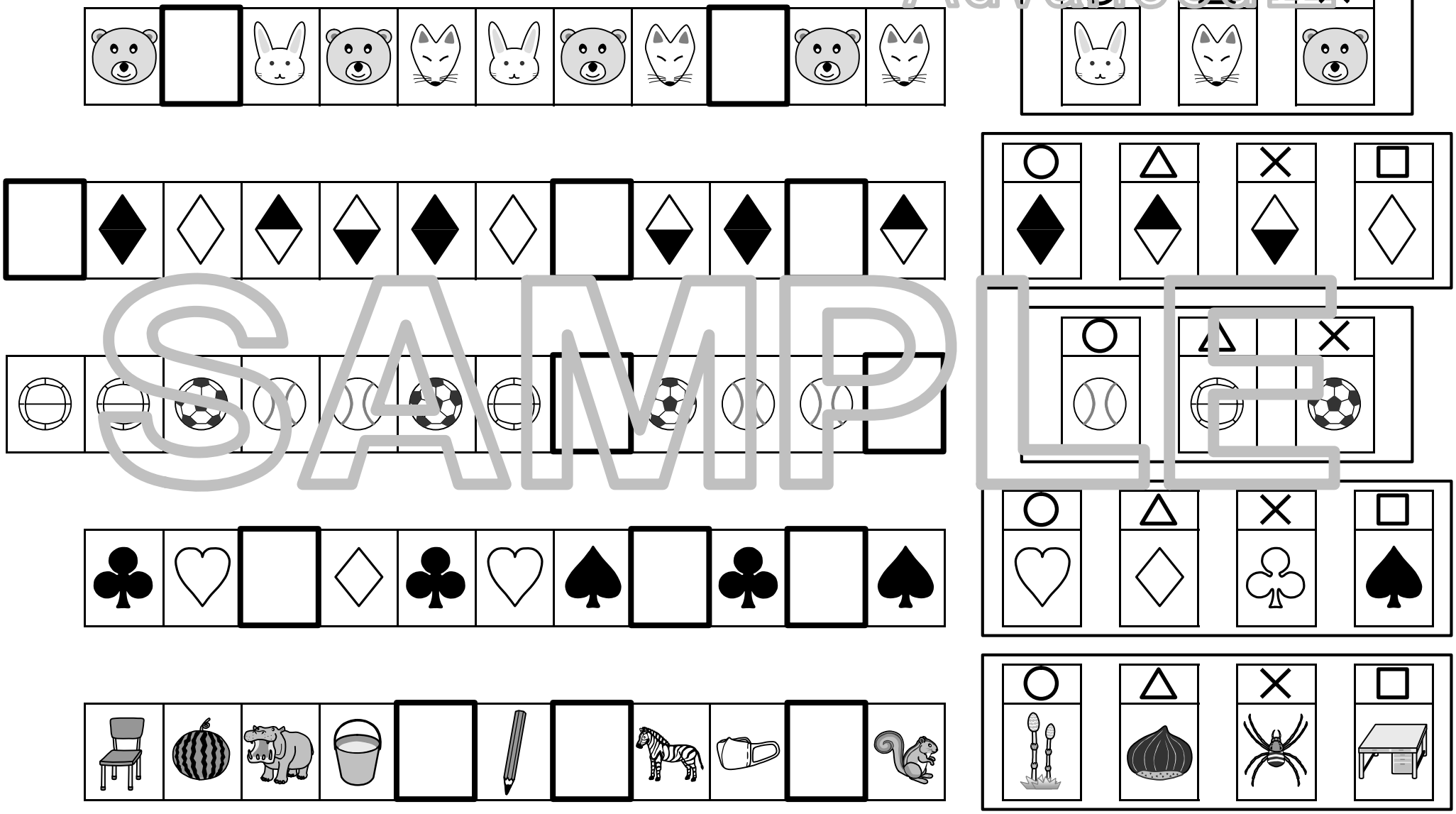

えやしるしが きまりよくならんでいます。あいているところに はいるものを みぎからえらんで、そのうえにある しるしを かきいれましょう。

規則性の推理

AdvancedⅢ
SAMPLE

Copyright(C) *i-wish academy* Inc. All rights reserved.

4

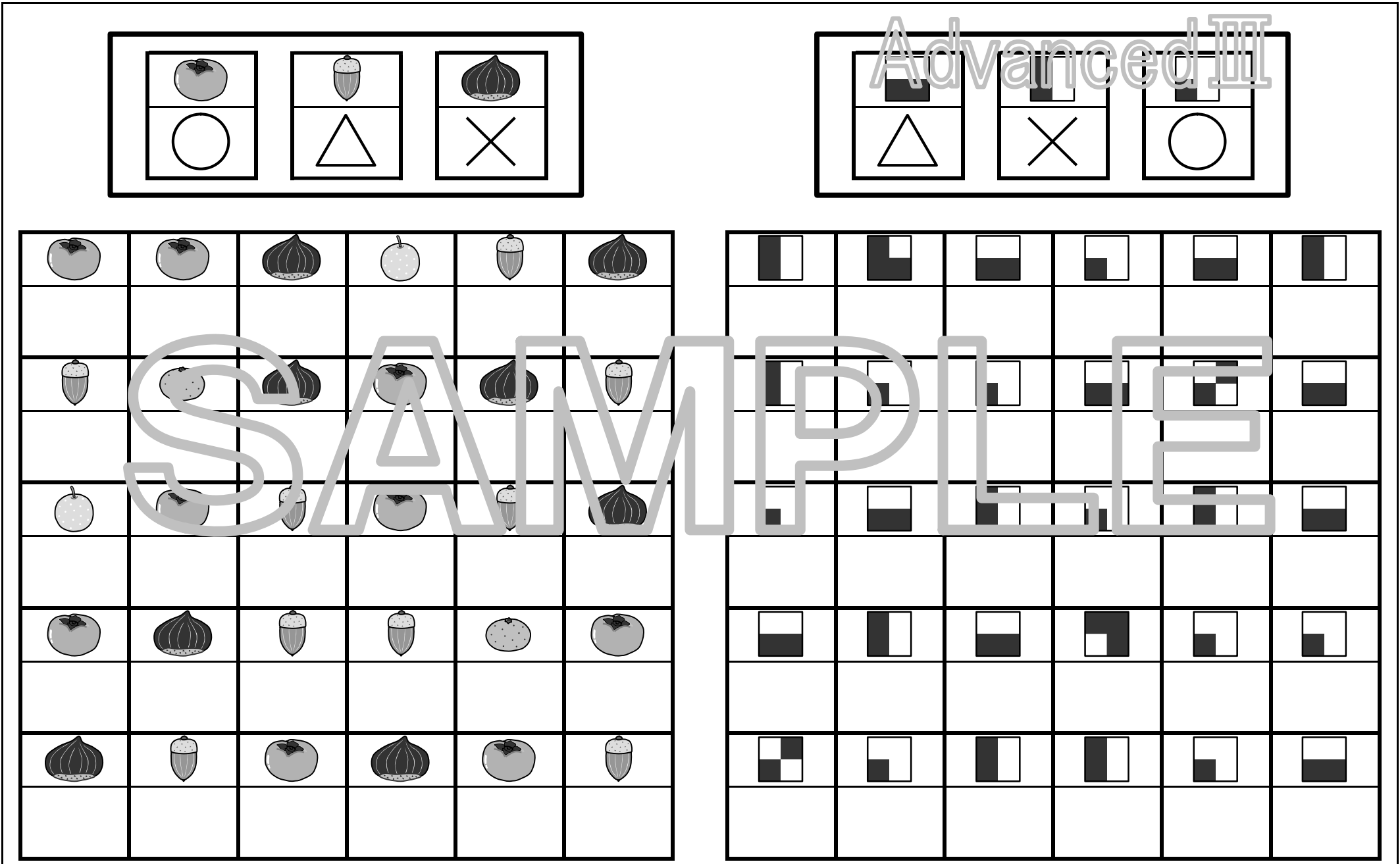

いちばんうえの ふといわくのなかと おなじように、えのしたに しるしを かきいれていきましょう。ふといわくの なかにない えの したには、なにも かきません。

置 換

AdvancedⅢ
SAMPLE

Copyright(C) *i-wish academy* Inc. All rights reserved.

5

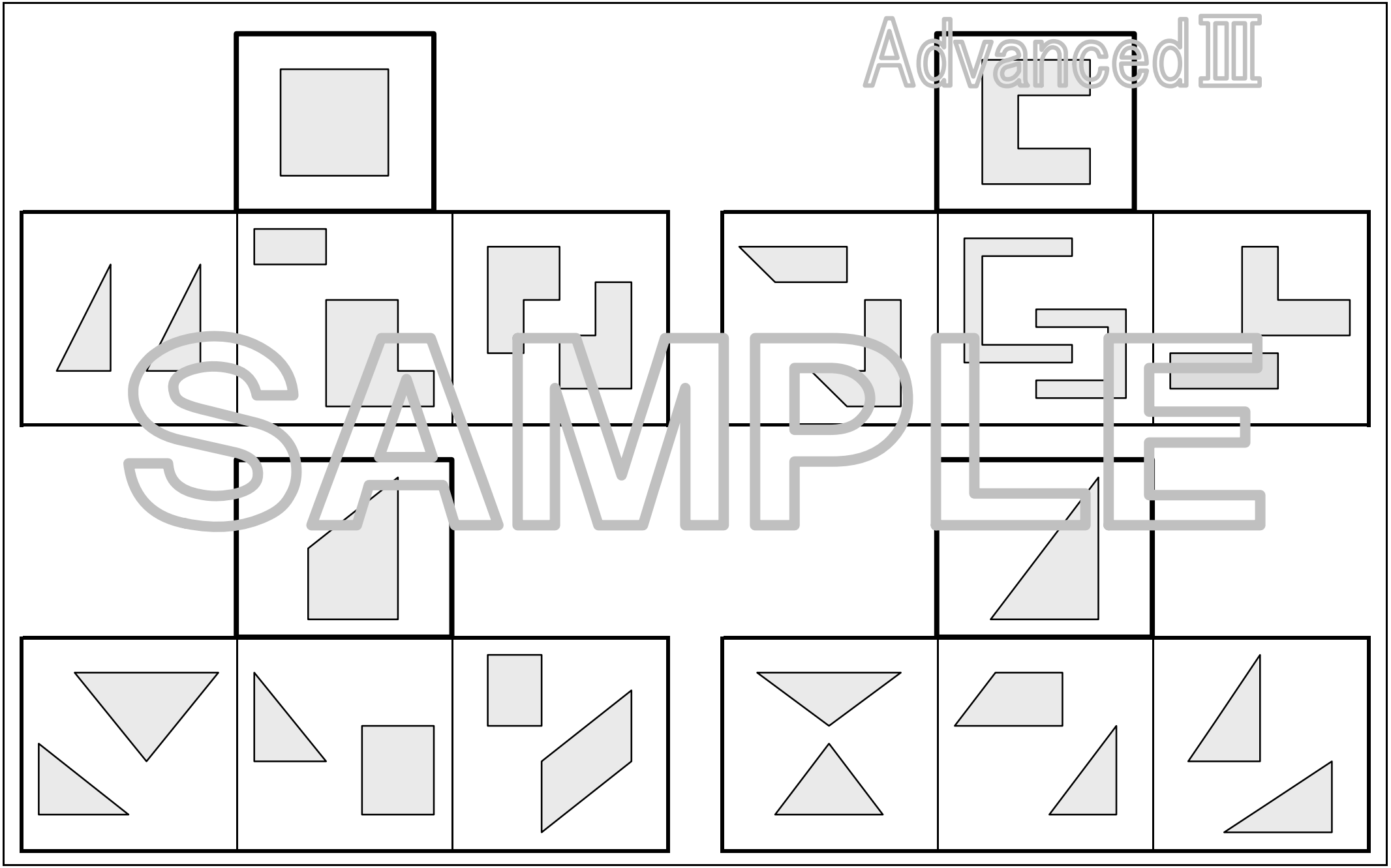

2つの ぱずるを あわせても、うえの ふとわくのなかの かたちを つくれない くみあわせは どれですか。1くみ えらんで、○を つけましょう。

図形の構成

Copyright(C) *i-wish academy* Inc. All rights reserved.

6

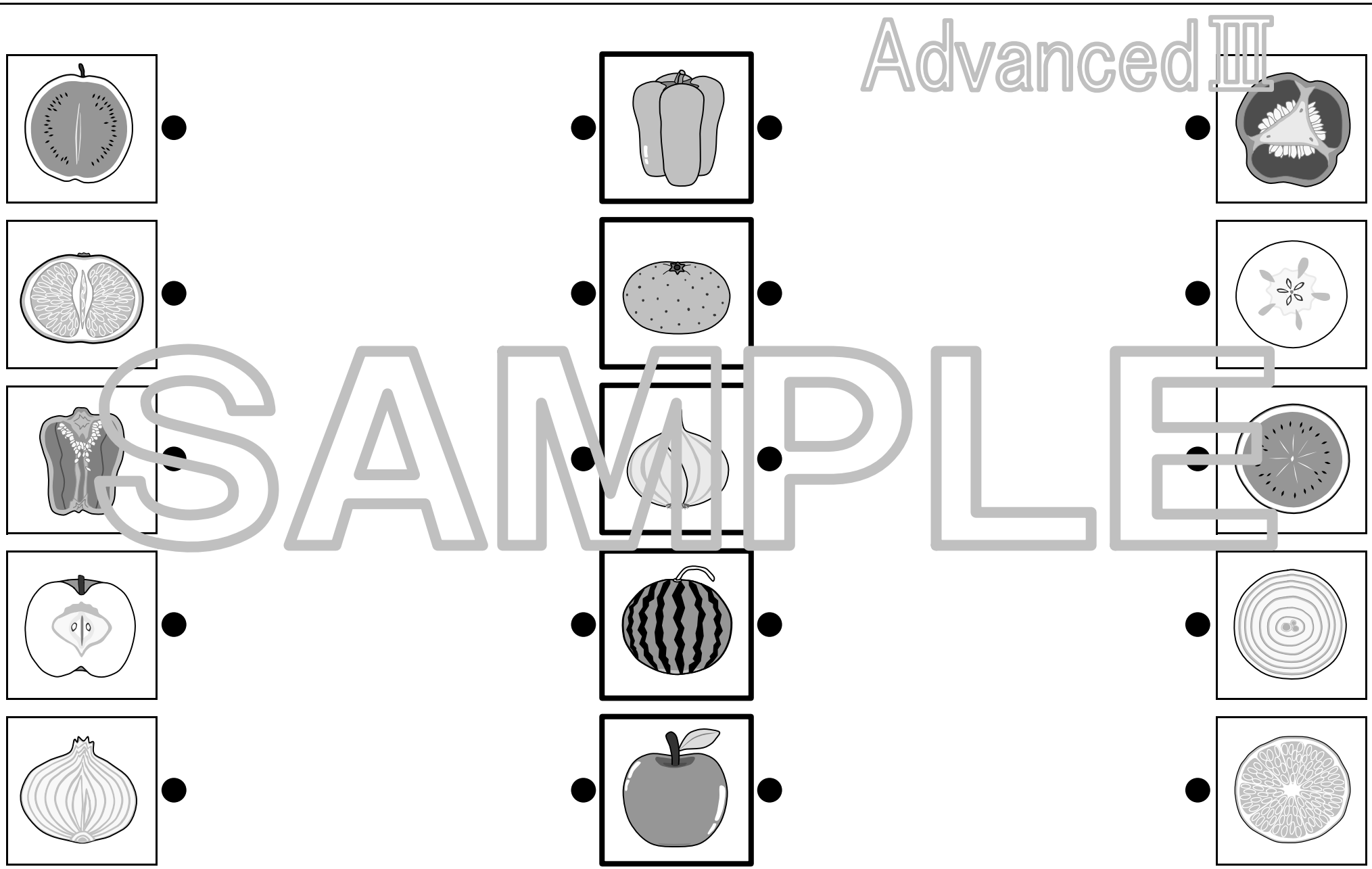

まんなかの ふとわくのなかの やさいや くだものを、たてや よこに きったときのえを、ひだりと みぎから 1つずつえらんで、せんで むすびましょう。せんは、●と●を むすんでひきましょう。

知　識

AdvancedⅢ
SAMPLE

Copyright(C) *i-wish academy* Inc. All rights reserved.

7

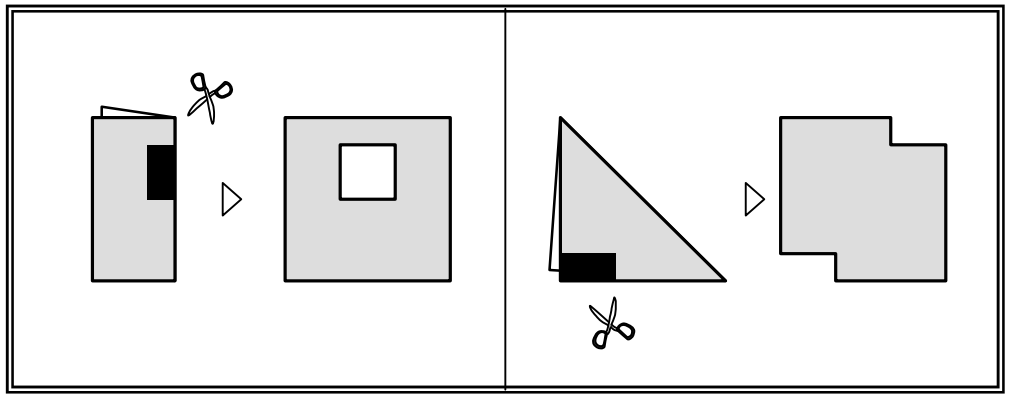

ふといわくのなかの、2つにおった おりがみの くろいところを【おてほん】のように きりとって ひろげると、どのように なるでしょうか。みぎから 1つずつ えらんで、○をつけましょう。

切り絵の展開

【おてほん】

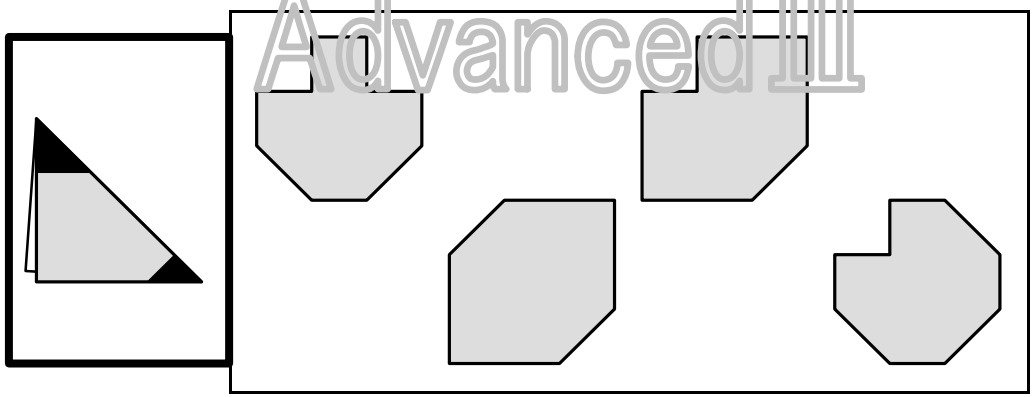

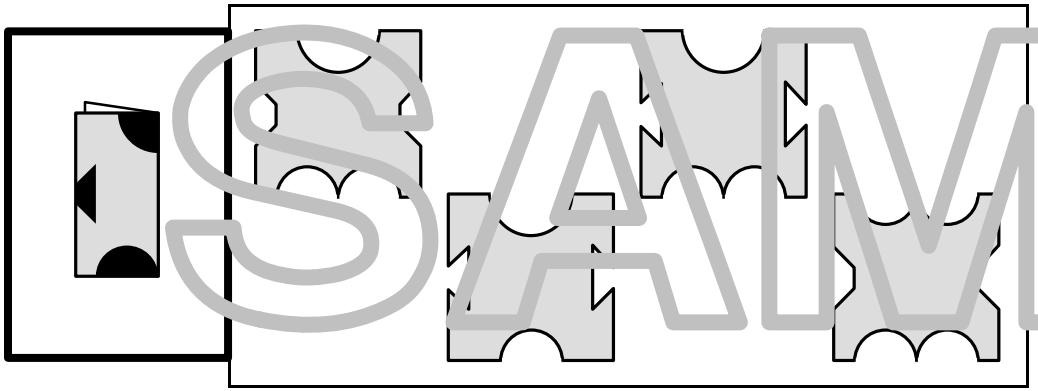

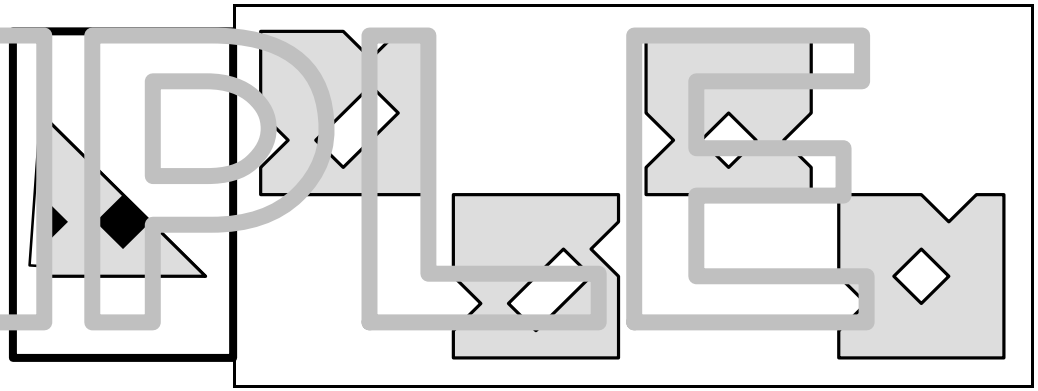

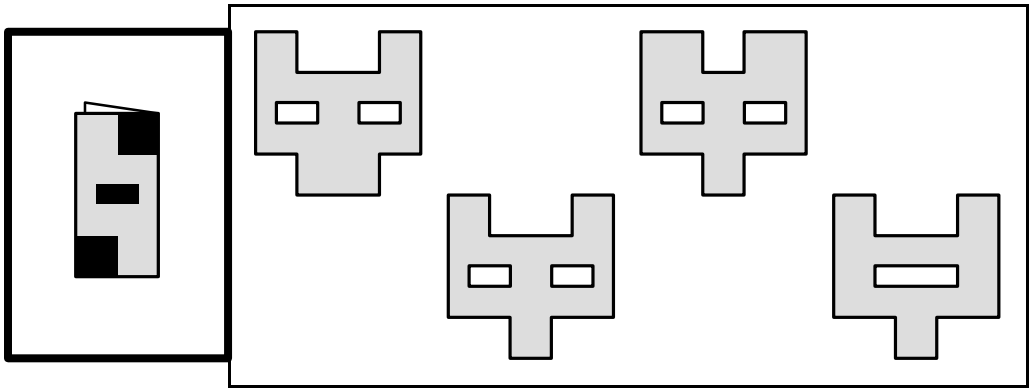

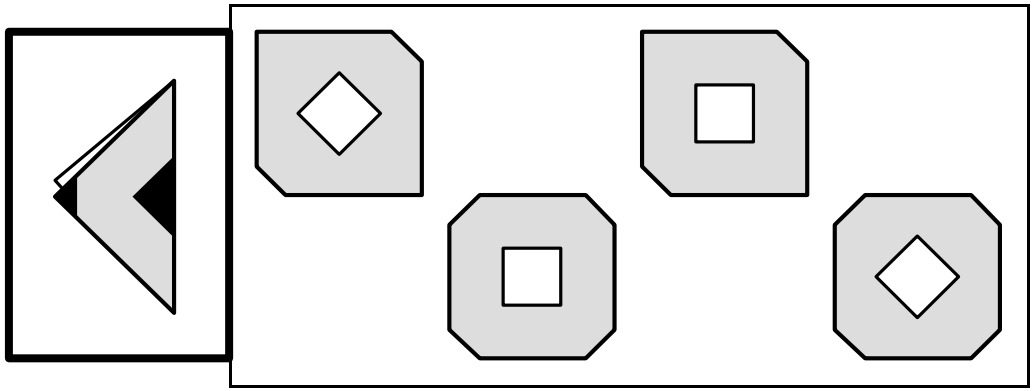

AdvancedⅢ
SAMPLE

Copyright(C) *i-wish academy* Inc. All rights reserved.

8 もんだいをよくきいて、こたえましょう。

話の理解

きに ももが 7こ ありました。そこに さるが2ひき やってきて、どちらも2こずつ、きから ももをとって たべました。きに のこっている ももは いくつでしょうか。あてはまるえを えらんで、そのしたのわくのなかに ○をかきましょう。

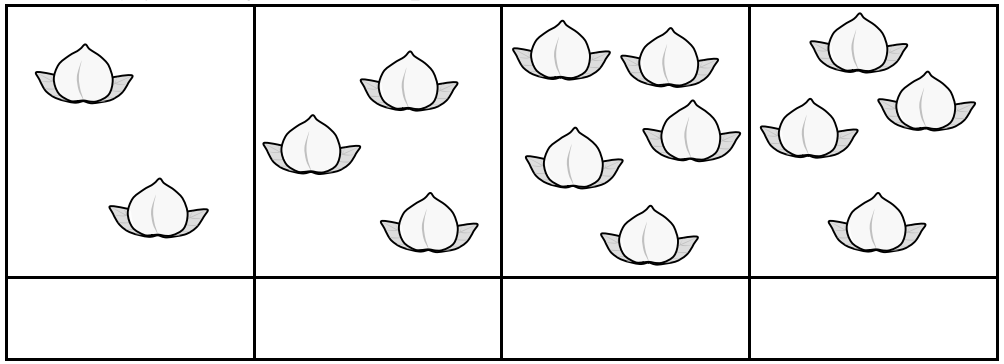

てぶくろが4くみあります。きっちりとたぬきのてぶくろは、おなじおおきさですが、ぞうのてぶくろはきつねのてぶくろよりも大きいものです。ぞうのてぶくろはどれでしょうか。あてはまるものを 1つえらんで、そのしたのわくのなかに ○をかきましょう。

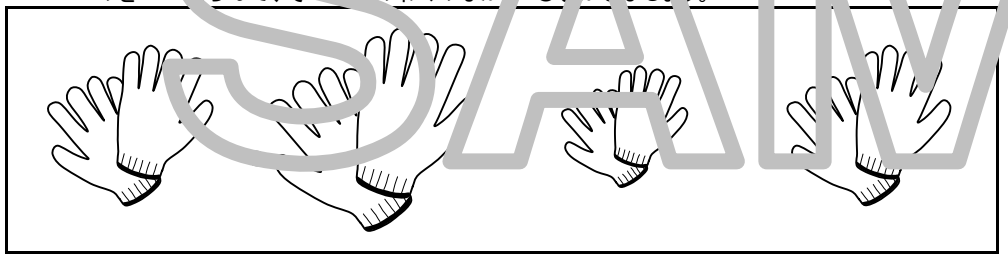

ともみちゃんがあるいきもののえをかきました。そのいきものにははねがあって、くちばしもありますが、そらはとべないようです。ともみちゃんがかいたいきものはどれでしょうか。あてはまるえをえらんで、○をつけましょう。

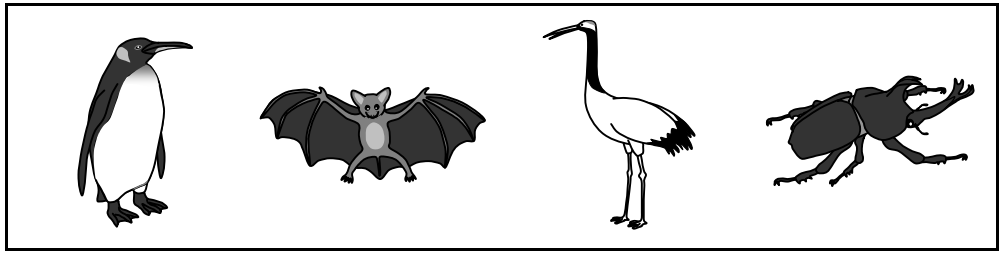

うさぎと りすと ねこが かけっこできょうそうしました。りすは うさぎにも ねこにも 負け、ねこは うさぎに まけました。かけっこが はじまったいちばんに ゴールから たくさん ならんでいるのは どれでしょうか。あてはまるものを 1つ えらんで、そのしたのわくのなかに ○をかきましょう。

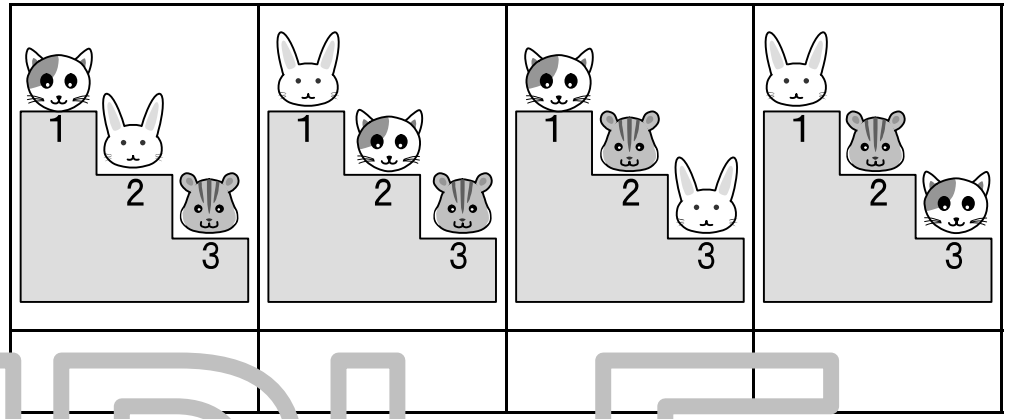

ますめが ついたえが 3つ あります。どのえも あと 1ますだけ ぬって、3つのえが どれも おなじもように なるようにしましょう。

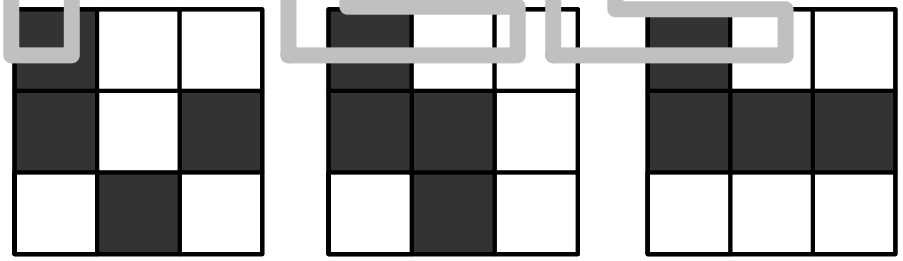

SAMPLE

Copyright(C) *i-wish academy* Inc. All rights reserved.

9

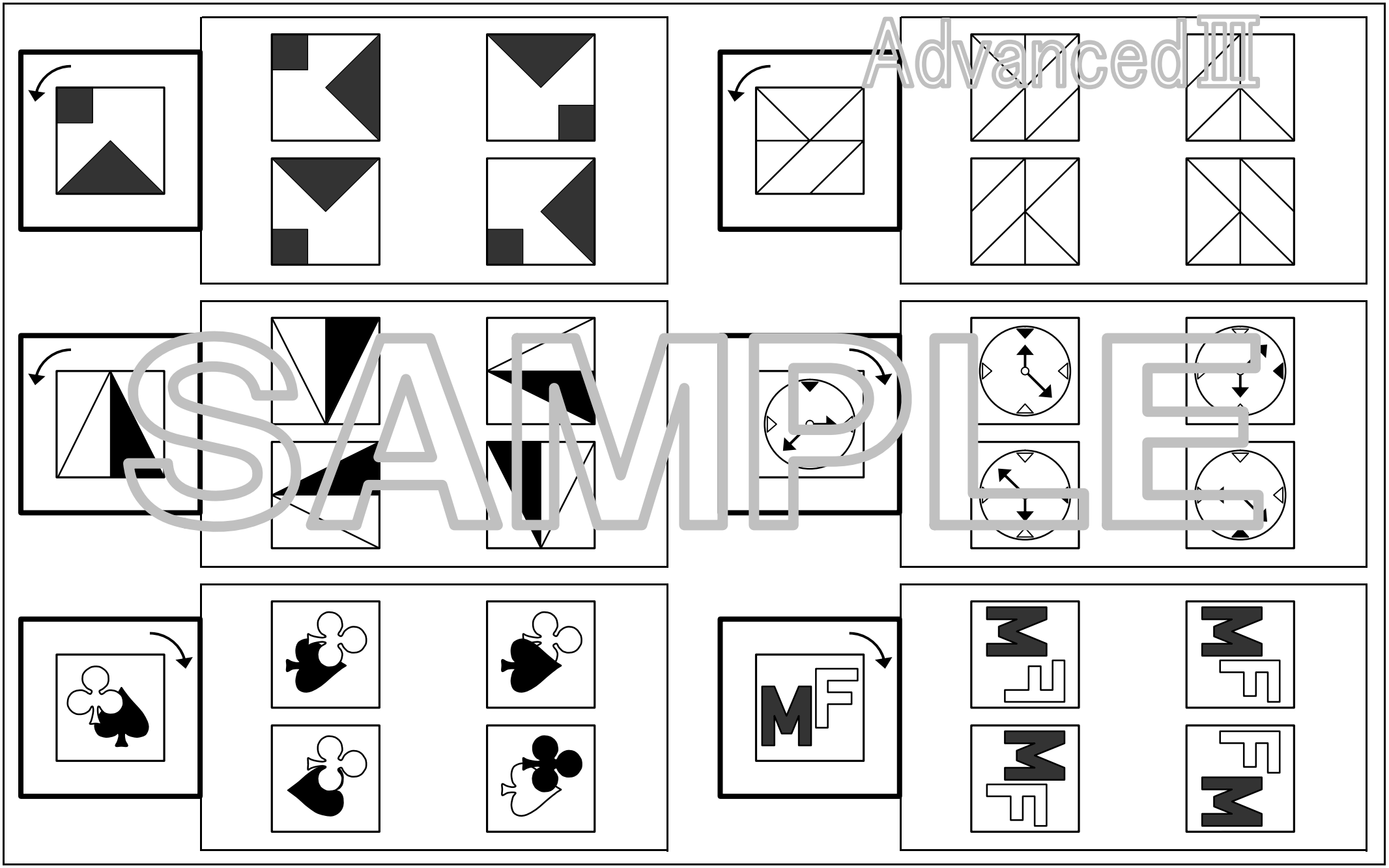

しかくのえを、やじるしのむきに1かいごろんとまわしたときのえを、よこからえらんで、○をつけましょう。

回転図形

AdvancedⅢ
SAMPLE

Copyright(C) *i-wish academy* Inc. All rights reserved.

10 もんだいに あてはまるえを さがして、○をつけましょう。

知識・言葉

つぎのなかで、「かぶる」ものは どれですか。

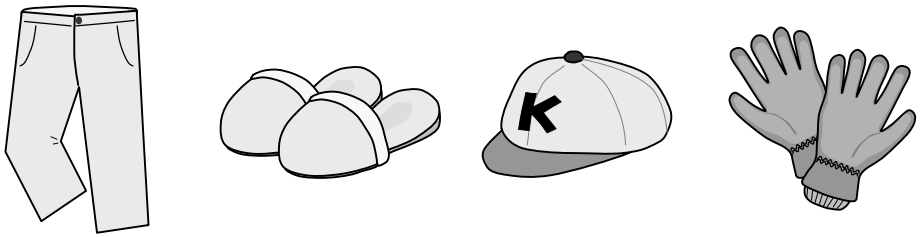

つぎのなかで、「のる」ということばと なかよしのものは どれですか。

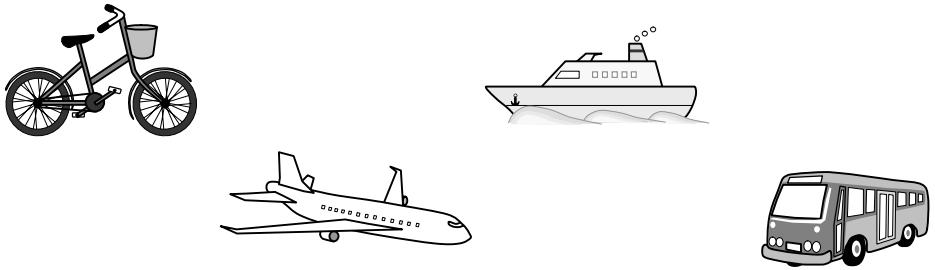

つぎのなかで、「ぬける」ものは どれですか。

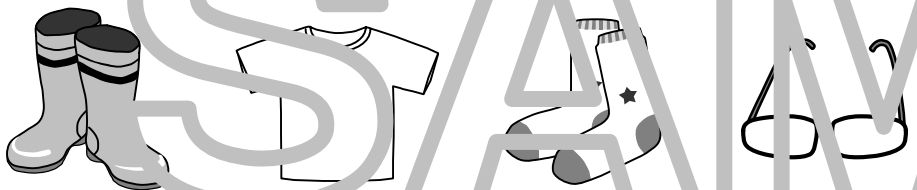

つぎのなかで、「しめる」「ちける」ということばと なかよしのものは どれですか。

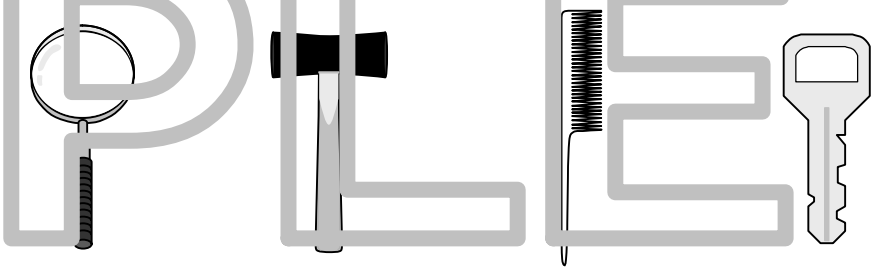

つぎのなかで、「ひく」ものは どれですか。

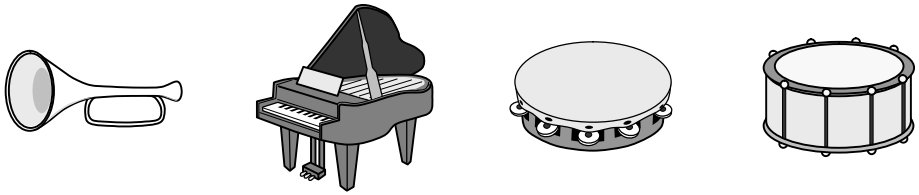

つぎのなかで、「みがく」ということばと なかよしのものは どれですか。

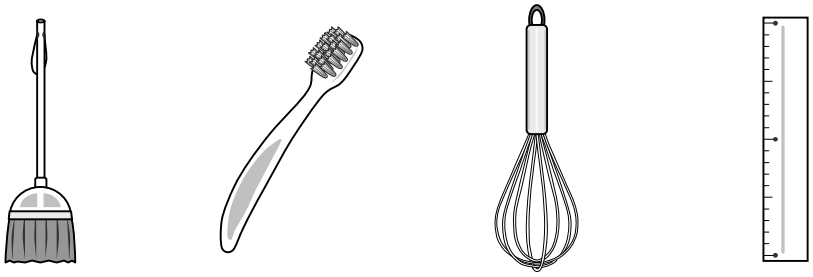

AdvancedⅢ
SAMPLE

Copyright(C) *i-wish academy* Inc. All rights reserved.